کد کنترل





زمینه مسائل علمی، باید دنبال قلّه بود.» 14.4/17/.4 مقام معظم رهبري

وزارت علوم، تحقیقات و فناوری سازمان سنجش آموزش کشور

آزمون ورودی دورههای کارشناسیارشد ناپیوسته داخل ـ سال 1403

اقتصاد کشاورزی (کد ۱۳۰۴)

مدتزمان پاسخگویی: ۱۵۰ دقیقه

عنوان مواد امتحانی، تعداد و شماره سؤالها


تعداد سؤال	مواد امتحانی	رديف
70	زبان عمومی و تخصصی (انگلیسی)	١
7.	اقتصاد خرد	۲
7.	اقتصاد كلان	٣
7.	اقتصادسنجي	*
۲٠	اقتصاد منابع طبيعي	۵
7+	اقتصاد توسعه و سیاست کشاورزی	9
۲.	مديريت مزرعه	٧

استفاده از ماشین حساب مجاز نیست.

تعداد سؤال: ۱۴۵

این آزمون، نمره منفی دارد.

حق چاپ، تكثير و انتشار سؤالات به هر روش (الكترونيكي و ...) يس از برگزاري آزمون، براي تمامي اشخاص حقيقي و حقوقي تنها با مجوز اين سازمان مجاز ميباشد و با متخلفين برابر مقررات رفتار مي شود.







* داوطلب گرامی، عدم درج مشخصات و امضا در مندرجات جدول زیر، بهمئزله عدم حضور شما در جلسه آزمون است. اینچانب با شماره داوطلیی با شماره داوطلیی بیست..... با آگاهی کامل، یکسان بودن شماره صندلی خود با شماره داوطلبی مندرج در بالای کارت ورود به جلسه، بالای پاسخنامه و دفترچه سؤالها، نوع و کد کنترل درجشده بر روی دفترچه سؤالها و پایین پاسخنامهام را تأیید مینمایم.

امضا:

زبان عمومی و تخصصی (انگلیسی):

PART A: Vocabulary

Directions: Choose the word or phrase (1), (2), (3), or (4) that best completes each sentence. Then mark the answer on your answer sheet.

1-	But at this point, i	t's pretty hard to hur	t my	've heard it all, and
	I'm still here.			
	1) characterization		2) feelings	
	3) sentimentality		4) pain	
2-	Be sure your child	wears sunscreen when	never she's	to the sun.
	1) demonstrated	2) confronted	3) invulnerable	4) exposed
3-	Many of these pop	ular best-sellers will s	oon become dated and	l, and
	will eventually go	out of print.		
	1) irrelevant	2) permanent	3) fascinating	4) paramount
4-	The men who arriv	ed in the	3) fascinating of criminals were	actually undercover
	1) uniform	2) job	3) guise	4) distance
5-	It was more	to take my	meals in bed, where all ll back upon my pillows	I had to do was push
	1) haphazard	2) reckless	3) convenient	4) vigorous
6-	His victory sparked	d a rare wave of	in his home c as and waving the nati	ountry. Nicaraguans
			3) aspersion	
7-			and the luster	
		this group of rich and		
	1) conferred	2) equivocated	3) attained	4) fabricated

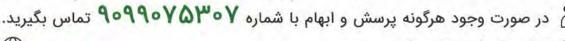
PART B: Cloze Test

Directions: Read the following passage and decide which choice (1), (2), (3), or (4) best fits each space. Then mark the correct choice on your answer sheet.

Roman education had its first "primary schools" in the 3rd century BCE, but they official schools in Rome, nor were there buildings used specifically for the purpose. Wealthy families (9) private tutors to teach their children



irantahsil.org





at home, while less well-off children were taught in groups. Teaching conditions for teachers could differ greatly. Tutors who taught in a wealthy family did so in comfort and with facilities; (10) been brought to Rome as slaves, and they may have been highly educated.

- 8-1) which depending
 - 3) for depended
- 9-1) have employed
 - 3) were employed
- 1) some of these tutors could have 10-
 - 3) that some of them could have
- and depended
- 4) that depended
- 2) employed
- 4) employing
- 2) because of these tutors who have
- 4) some of they should have

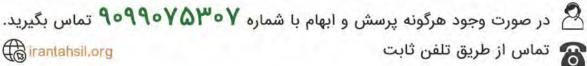
PART C: Reading Comprehension

Directions: Read the following three passages and answer the questions by choosing the best choice (1), (2), (3), or (4). Then mark the correct choice on your answer sheet.

PASSAGE 1:

Agricultural economics is a multidisciplinary field that studies the production, distribution, and consumption of food and fiber, as well as the economic and social aspects of rural life. This subject is crucial for understanding the impact of agriculture on the environment, the economy, and human welfare. The history of agricultural economics dates back to ancient times when humans began cultivating land and domesticating animals. Over time, this field has evolved to encompass various aspects of food production, such as crop management, animal husbandry, and agricultural technology. The study of agricultural economics has allowed us to better understand the factors that influence food prices and the environmental impact of agricultural practices. One of the key concepts in agricultural economics is the principle of comparative advantage. This principle states that each individual or region should focus on producing those goods or services in which they have a comparative advantage, rather than trying to produce everything themselves. For example, a region with a favorable climate and abundant sunlight may have a comparative advantage in producing tropical fruits, while a region with a colder climate may excel in producing dairy products. By specializing in specific products, regions can maximize their productivity and efficiency, leading to a more sustainable and prosperous agricultural sector. Another important aspect of agricultural economics is the study of market structures and the impact of market forces on food prices. Market structures can vary from perfectly competitive markets to monopolies, with various degrees of market power in between. The behavior of market forces, such as supply and demand, can significantly influence food prices, which in turn affects the welfare of farmers, consumers, and policymakers. Understanding these market dynamics is essential for developing effective policies and strategies to ensure food security and economic sustainability in the agricultural sector. In recent years, agricultural economics has also become increasingly concerned with the environmental impact of agricultural practices. Sustainable agriculture aims to balance economic viability and







environmental protection, ensuring that future generations inherit a healthy planet with adequate resources. By adopting sustainable practices, such as conservation agriculture, organic farming, and precision agriculture, farmers can minimize the use of synthetic fertilizers, pesticides, and herbicides, while maximizing crop yields and reducing environmental pollution. In conclusion, agricultural economics is a complex and multifaceted field that plays a crucial role in shaping the future of food production, environmental conservation, and human welfare. By understanding the principles of comparative advantage, market structures, and sustainable agriculture, we can develop effective policies and strategies to ensure a prosperous and sustainable agricultural sector for generations to come.

What is the principle of comparative advantage in agricultural economics?

- 1) The idea that each individual or region should focus on producing those goods or services in which they have a comparative advantage
- 2) The concept that all regions should be self-sufficient in food production
- 3) The notion that the most profitable industries should be prioritized
- 4) The belief that governments should intervene in the market to ensure equal distribution of resources

12- What is the main focus of sustainable agriculture?

- 1) Maximizing crop yields at any cost
- 2) Balancing economic viability and environmental protection
- 3) Minimizing the use of synthetic fertilizers, pesticides, and herbicides
- 4) Ignoring environmental concerns to increase production

How does the adoption of sustainable agriculture practices impact the environment?

- 1) By minimizing the use of synthetic fertilizers, pesticides, and herbicides
- 2) By increasing the use of synthetic fertilizers, pesticides, and herbicides
- 3) By promoting organic farming and conservation agriculture
- 4) By ignoring environmental concerns to increase production

How does the principle of comparative advantage help in maximizing productivity and efficiency in agriculture?

- 1) By reducing the need for government intervention in the market
- 2) By promoting the use of synthetic fertilizers and pesticides
- 3) By encouraging regions to specialize in high-value crops
- 4) By fostering innovation in agricultural technology


What is the relationship between agricultural economics and food security?

- 1) Agricultural economics is a prerequisite for ensuring food security.
- Agricultural economics can sometimes hinder efforts to ensure food security.
- Agricultural economics has no impact on food security.
- 4) Agricultural economics is a tool for developing strategies to ensure food security.

PASSAGE 2:

Climate change has significant impacts on agricultural economics, affecting food security, water security, and the overall productivity of the agricultural sector. The complexity of climate change and its consequences on agriculture make it a pressing issue that requires immediate attention and adaptation strategies. Rising temperatures can lead to increased damage and losses in the agricultural sector, affecting crop yields







and the productivity of livestock. Climate change can result in more frequent and severe natural disasters, particularly droughts, which can devastate agricultural production. Alterations in rainfall patterns can lead to water scarcity in some regions. Climate change has created more favorable conditions for pests and diseases, leading to increased losses in crop yields and the quality of agricultural products. It has also slowed down the growth of overall agricultural productivity over the past 50 years globally, with related negative impacts mainly in mid- and low latitude regions but positive impacts in some high latitude regions. The degree of adaptation to climate change in the agricultural sector depends on the adaptive capacity levels of farmers and the effectiveness of policy interventions. To assess the impact of climate change on agricultural economics, it is crucial to consider the various consequences and adaptation strategies that can be implemented to mitigate these effects. By understanding the complex relationship between climate change and agriculture, policymakers and stakeholders can develop targeted interventions to help farmers adapt to the changing climate and maintain their livelihoods.

16-What is the relationship between temperature changes and agricultural productivity?

- 1) Higher temperatures lead to increased crop yields.
- 2) Higher temperatures lead to reduced crop yields.
- 3) Higher temperatures have no impact on agricultural productivity.
- 4) It depends on the region and the specific crop.

According to the passage, how does climate change affect the frequency and severity of extreme events in agriculture?

- 1) By increasing the frequency and severity of droughts
- 2) By decreasing the frequency and severity of droughts
- 3) By increasing the frequency and severity of floods
- 4) By decreasing the frequency and severity of floods

How does climate change affect the incidence of pests and diseases in agriculture?

- 1) It depends on the region and the specific crop.
- 2) By decreasing the incidence of pests and diseases
- 3) By having no impact on the incidence of pests and diseases
- 4) By increasing the incidence of pests and diseases

What is the main purpose of this passage?

- 1) To persuade the audience to take action against climate change
- 2) To entertain the readers with a story about successful agricultural practice
- 3) To explain the impact of climate change on agricultural economics
- 4) To inform the readers about the history of agriculture

The word 'it' in the passage (underlined) refers to

1) agricultural productivity

2) growth

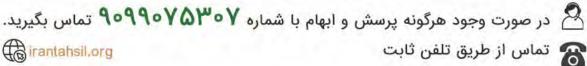
3) quality

4) climate change

PASSAGE 3:

The effect of agriculture on economics is a complex and multifaceted topic. Agriculture plays a crucial role in the economic development of a country, impacting various aspects such as employment, trade, and GDP. The relationship between agriculture and economics is interconnected, with agricultural performance influencing and being influenced by economic factors. Furthermore, advancements in agricultural technology







and practices have the potential to significantly impact the economic landscape. Agriculture is a fundamental sector of the economy, contributing to food security, employment, and overall economic growth. The impact of agriculture on the economy is not limited to the agricultural sector itself but extends to other related industries and the overall economic performance of a country. Agriculture is a significant source of employment in many countries, particularly in developing regions. The agricultural sector provides livelihoods for a substantial portion of the population, especially in rural areas. The level of agricultural employment is influenced by various factors, including the size of the agricultural sector, technological advancements, and government policies. The agricultural sector is a key player in international trade, with many countries relying on agricultural exports for economic sustenance. The trade of agricultural products has a substantial impact on the global economy, influencing prices, supply and demand dynamics, and trade balances. The contribution of the agricultural sector to the Gross Domestic Product (GDP) varies across countries, with some nations heavily reliant on agriculture for economic output. Advancements in agricultural technology and practices have the potential to revolutionize the economic landscape. The intricate relationship between agriculture and economics underscores the importance of understanding the multifaceted effects of agricultural activities on economic development.

What is the primary focus of this passage?

- 1) The impact of agriculture on employment
- 2) The relationship between agriculture and economics
- 3) The role of technological advancements in agriculture
- 4) The implications of agricultural trade on the global economy

How does the agricultural sector impact the economic performance of a country?

- 1) Through its influence on employment
- 2) Through its reliance on agricultural exports
- 3) Through various interconnected ways
- 4) Through its contribution to the GDP

What is the implication of agriculture in the GDP composition across different countries?

- 1) It has no significance in their GDP composition.
- It varies across countries.
- 3) It is the same across all countries.
- 4) It is unrelated to overall economic growth.

Where is the agricultural sector a significant source of employment?

1) in urban areas

2) in developed regions

in industrial sectors

4) in rural areas

The word 'intricate' in the passage (underlined) is closest in meaning to

1) complicated

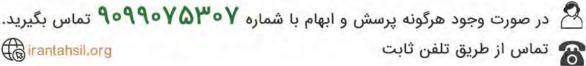
2) creative

3) straightforward

4) useful









اقتصاد خرد:

۲۶ در دنیای دو کالایی اگر منحنی درآمد _ مصرف، شیب مثبت داشته باشد، آنگاه کشش درآمدی تقاضای معمولیاست. است.

۲) هر دو کالا، مثبت و بزرگ تر از یک است. ۱) یکی از کالاها مثبت و دیگری، منفی است.

> ۴) هر دو کالا، مثبت است. ۳) هر دو کالا، مثبت و کوچکتر از یک است.

۲۷ - در تابع تولید $y = fx^T - fx^T$ ، تولید متوسط با چه مقدار از نهاده x، تولید به حداکثر می رسد؟

7 (7

1 (4

اگر تابع تقاضای فردی از کالای x بهصورت $Q = P_x^{-\circ/} {}^{F} P_v^{\circ/} {}^{T} M^a$ باشد، کشش در آمدی چقدر است؟ -۲۸ $(P_v \, e^{N_v})$ قیمت دو کالا و M در آمد را نشان می دهد.)

> -0,T (T -0/A ()

0/1 (4 0,7 (4

۲۹ کدامیک سبب انتقال منحنی تقاضای یک کالا به سمت چپ می شود؟

() كاهش قيمت كالاي جانشين ٢) كاهش قيمت دو كالا

٣) كاهش قيمت كالاي مكمل ۴) کاهش نرخ ارز

مفهوم ضریب لاگرانژ در حداکثرسازی مطلوبیت با قید بودجه، چیست؟

۲) مخارج نهایی ۱) مطلوبیت نهایی درآمد

۴) مطلوبیت حداقلی کالا ٣) مطلوبيت نهايي كالا

مازاد مصرف کننده در تابع تقاضای $Q = T \circ \circ - TP$ چقدر است؟

10000-700p+P' (T $Y \circ \circ \circ - Yp + \circ / YP^{Y}$ ()

1000-Top+TPT (T ۴) قابل محاسبه نیست.

۳۲ – اگر هزینه نهایی به شکل $MC = f \circ + YQ$ باشد و مقدار بهینه تولید برابر با ۸۰ واحد باشد، آنگاه کشش عرضه چقدر است؟

> 1, TA (T 0/0 (1 7 (4 T/A (F

۳۳- تابع مطلوبیت فردی به شکل u(x,y) = x میباشد. اگر کالای x روی محور افقی و کالای y روی محور -۳۳ عمودی باشد، زمانی که او ۳۰ واحد x و ۹۰ واحد y مصرف می کند، شیب منحنی بی تفاوتی او چقدر است؟

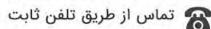
در دنیای دوکالایی، اگر تابع مطلوبیت به صورت $\mathbf{U} = \Delta \mathbf{Q}_1 + \mathbf{1} \circ \mathbf{Q}_7$ و قیمت کالای دوم کمتر از قیمت کالای $- \mathbf{W}$ اول باشد، آنگاه حداقل مخارج لازم برای بهدست آوردن ۲۰۰ یوتیل مطلوبیت چقدر است؟

> 40 P. (7 ToP, +10P, (1

40P,+10P, (4 TOP. CT







است؟	كدام	کل	اه اثر	باشد، آنگ	مثبت	آمدي	ر در ا	اگر اث	-4

۴) مثبت یا منفی ٣) مثبت ۲) منفی ۱) صفر

۳۶ کشش در آمدی تقاضا با فرض ثابت بودن سایر شرایط، نشان دهنده کدام مورد است؟

۱) یک واحد تغییر در درآمد چند واحد تغییر در تقاضای جبرانی یک کالا ایجاد می کند.

۲) یک درصد تغییر در درآمد چند درصد تغییر در تقاضای جبرانی یک کالا ایجاد می کند.

۳) یک درصد تغییر در درآمد چند درصد تغییر در تقاضای عادی یک کالا ایجاد می کند.

۴) یک واحد تغییر در درآمد چند واحد تغییر در تقاضای عادی یک کالا ایجاد می کند.

٣٧− اگر تابع توليد با دو نهاده K و L وجود داشته باشد، افزايش دستمزد، مسير توسعه را به سمت كدام نهاده (محور) سوق می دهد؟

۱) اگر نرخ بهره ثابت باشد، به سمت محور K سوق می دهد.

۲) اگر نرخ بهره به نسبت کمتر از افزایش دستمزد، افزایش یابد، به سمت محور K سوق می دهد.

۳) اگر نرخ بهره کم شود، به سمت محور K سوق می دهد.

3) and app (4

٣٨ - با فرض مقعر كامل بودن تابع مطلوبيت مستقيم، منحنى تقاضاي جبراني؛

۲) اگر اثر کل منفی باشد، دارای شیب منفی است. ۱) همیشه دارای شیب منفی است.

٣) اگر اثر كل مثبت باشد، داراي شيب منفي است. ۴) اگر اثر کل منفی باشد، دارای شیب مثبت است.

در دنیای دوکالایی، اگر تابع مطلوبیت مستقیم بهصورت $U = TQ_1^{\circ/\Delta}Q_2^{\circ/T\Delta}$ باشد، تابع مطلوبیت غيرمستقيم كدام است؟

> + I + P - 1 P - 1 1,741 P-1P-1 (T

1,74 1 1/4 P-0/4 P-0/10 (4 0,701'P-1P-1 (F

۴۰ اگر تابع تقاضای بازار به صورت P = 40 - 10 باشد و هزینه متوسط تولید انحصار گر ثابت و معادل ۱۰ واحد باشد، رفاه از دست رفته ناشی از انحصار، چقدر است؟

> VA (T Do (1

400 (F 100 (

اگر توابع عرضه و تقاضای یک کالا به صورت زیر باشد، مازاد مصرف کننده و تولید کننده به تر تیب از راست به چپ چقدر است؟

 $P = \Delta \circ + YQ$

P=Yoo-Q

TD00-1700 (T 7000-0000 ()

1000-TA00 (F 1700-7000 (7

۴۲- در کدامیک از حالتها، در آمد کل بنگاه کاهش می باید؟


() كاهش قيمت وقتى قدر مطلق كشش تقاضا برابر با يك است.

۲) کاهش قیمت وقتی قدر مطلق کشش تقاضا بیشتر از یک باشد.

٣) افزایش قیمت وقتی قدر مطلق کشش تقاضا بیشتر از یک باشد.

۴) افزایش قیمت وقتی قدر مطلق کشش تقاضا کمتر از یک باشد.





۴۳ - اگر توابع تقاضای دو کالای x_1 و x_2 با قیمتهای P_1 و P_2 به صورت زیر باشد، درحالی که عرضه آنها به تر تیب ۱۰۰ و ۸۰ واحد است، قیمت تعادلی آنها در بازار چقدر است؟

 $\mathbf{x}_1 = \mathbf{Y} \circ \circ - \mathbf{Y} \mathbf{P}_1 - \mathbf{Y} \mathbf{P}_T$ $\mathbf{x}_{\mathbf{r}} = \mathbf{r} \circ \circ - \mathbf{r} \, \mathbf{P}_{\mathbf{r}} - \mathbf{r} \, \mathbf{P}_{\mathbf{r}}$

 $P_{r} = 100, P_{r} = 400$

 $P_r = f \circ P_r = 1 \circ (1$

P1 = 10 , Pr = 70 (4

 $P_1 = 70$, $P_r = 70$ (T

تابع تولید بنگاهی به صورت Q = FL + VK می باشد، که در آن K نهاده سرمایه و L نهاده نیروی کار است. اگر قیمت نهاده سرمایه معادل ۱۰ و قیمت نهاده کار معادل ۵ باشد، مسیر توسعه چگونه خواهد بود؟

۲) منطبق بر محور نیروی کار

۱) منحنی مقعر نسبت به محور نیروی کار

۴) خطی با شیب مثبت

۳) منطبق بر محور سرمایه

اگر تابع تولید یک بنگاه به صورت $Q = L + f L^T - L^T$ باشد که L نهادهٔ نیروی کار می باشد، به ازای استخدام $- f \Delta$ یک واحد نیروی کار، کشش تولید چقدر خواهد بود؟

1,7 (7

1/0 (1

0/4 (4

1 (

اقتصاد كلان:

۴۶ در یک اقتصاد کوچک، یک کاهش در نرخ ارز باعث صادرات خالص و باعث انتقال منحنیمىشود.

۴) کاهش ـ LM

٣) افزايش _ LM

۲) کاهش ـ IS

۱) افزایش ـ IS

۴۷- اگر GDP ایران بزرگ تر از GNP باشد، در این صورت کدام مورد درست است؟

۱) مقدار کالاها و خدماتی که خارجی ها در ایران تولید می کنند، بیشتر از مقدار کالا و خدماتی است که آیرانی ها در خارج تولید می کنند.

۲) تولید کالای واسطهای بیشتر از کالاهای نهایی است.

۳) GNP حقیقی بیشتر از GNP اسمی است.

۴) GDP حقیقی بیشتر از GDP اسمی است.

۴۸ کدام مورد، یک پرداخت انتقالی است؟

۲) سود

٣) اجاره

۲) حق بیکاری

ه کالای مصرفی را درنظر بگیرید A = 100 ه B = 100 و C = 100 واحد باشند. اگر در سال پایه قیمت -49هر سه کالا بهازای هر واحد ۱ ریال باشد. اگر در سال جاری قیمت کالای A برابر با π ریال، کالای B برابر با

۵ ریال و کالای C برابر ۱۰ ریال باشد، شاخص قیمت مصرف کننده (CPI) برای سال جاری چقدر است؟

100 (7

900 14

000 (T

كداميك از موارد باعث مي شود، منحنى تقاضا براي اتومبيل به سمت چپ انتقال يابد؟

۲) افزایش نرخ بهره وام دریافتی برای خرید اتومبیل

۱) افزایش در هزینه تولید اتومبیل

۴) افزایش در درآمد خریداران

۳) افزایش در قیمت اتومبیل



-01	کدام مورد باعث میشوه	، منحنى تقاضا براى اتومبيل به	ممت چپ انتقال یابد؟		
	۱) افزایش در هزینه تولی			تی برای خرید اتومبیل	
	۳) افزایش در قیمت اتومبیل		۴) افزایش در درآمد خ		
-51		ى انقباضى منحنى	منتقل میشود.		
	۱) LM به چپ	۲) LM به راست	۳) IS به راست	۴) IS به چپ	
-22	در حالت دام نقدینگی،	ىنحنى تقاضاى كل اقتصاد به ك	ام صورت است؟		
	۱) صعودی	۲) نزولی	٣) افقى	۴) عمودی	
-54	كدام مورد جزو ابزارهاي	سیاست پولی <u>نیست</u> ؟			
	۱) فروش اوراق قرضه دو	لتی توسط خزانهداری کل به مر	م		
	۲) خرید اوراق قرضه دوا	تی توسط بانک مرکزی			
	۳) تغییر نسبت ذخیره ق	نونی			
	۴) تغییر نرخ تنزیل مجد	. 3			
-۵۵	در تورم ناشی از فشار ه	زينهها، افزايش قيمت عوامل ت	لید موجب کدام مورد م	9.	
	۱) عدم تغییر سطح عمو	می قیمتها و میزان تولید	۲) افزایش دستمزدها	س میزان تولید	
	۳) افزایش سطح عمومی	قیمتها و میزان تولید	۴) افزایش سطح عموم	تها و عدم تغییر تولید	
-08	كاهش نرخ ماليات دلالن				
	۱) کاهش در پرداختها	انتقالی	۲) افزایش در ضریب ت		
	۳) کاهش در پساندازها		۴) کاهش در مخارج د		
-44		C= ۴۰ باشد، تابع پسانداز بر			
	$G = -\mathbf{f} \circ \circ + \circ / TY \ ()$		$=-F\circ\circ-\circ/\Upsilon Y$ (Υ		
	$S = f \circ \circ + \circ / \Upsilon Y $ (*		$S = f \circ \circ - \circ / r Y $ (f		
-61	GDP کدام مورد را شاه	ل مىشود؟			
	۱) ارزش کار در خانه		۲) خدمات مشاورهای		
	۳) فروش کالاهای واسط		۴) ارزش یک روز نرفت	كار	
-69		ایی منحنی LM میشوند؟			
	۱) تقاضای مستقل پول	$(\overline{ m M}^{ m s})$ و عرضه اسمى پول $(\overline{ m L})$			
	۲) تقاضای مستقل پول	(W) و سطح دستمزدها $(\overline{\mathrm{L}})$			
	(\overline{G}) مخارج دولتی (\overline{G}) و	$(\overline{\mathrm{I}})$ سرمایه گذاری مستقل			
	۴) تقاضای مستقل پول	$(\overline{\mathrm{C}})$ و مصرف مستقل $(\overline{\mathrm{L}})$			
-9.	اگر رابطه بین نرخ تورم	واقعی و نرخ انتظاری تورم و	خ بیکاری بهصورت تاب	+ P = ۱۸ – ۳u باشد،	
	(π: نرخ تورم انتظاری،	u: نرخ بیکاری و P : نرخ تورم	اقعی است)، نرخ طبیعی	ری کدام است؟	
	۶ (۱		۵ (۲		
	15 (1		19 14		
			7 ,,		
-81	در کدام حالت تقاضا برا		5A 6 3 0 1 7		
	۱) نرخ تنزیل افزایش یاب	5-3	۲) کاهش تورم رخ ده		






۴) GDP واقعی افزایش یابد.

۳) نرخ حقیقی بهره افزایش یابد.

افتصاد	مساورری (عد ۱۹۰۱)	4 A	14	11 43486
-84	اگر درآمد یک نفر ۵۰۰	۱۰۰٫۰ ریال باشد، میزان مصرف	او ۹۰٫۰۰۰ ریال است	وقتی در آمد او به ۲۰۰,۰۰۰
		زان مصرف او به ٥٥٥، ١٤٥ ريا		
	0/8 ()		o/A (L	
	۵/۸ (۳		9) (4	
-84	کدام مورد باعث میشو	د، منحنی تقاضای کل (AD) ب	ه سمت راست انتقال یا	93
	۱) کاهش در عرضه پول		۲) افزایش در مخارج	دولت
	۳) افزایش در نرخ بهره	حقيقى	۴) افزایش ارزش پول	كشور
-84	اگر قیمت اوراق قرضه ب	ه ماکزیمم خود برسد، در این -	عالت نرخ بهره به	مقدار خود رسیده
	تقاضای پول	-		
	۱) کمترین _ نسبت به	نرخ بهره كاملاً حساس است.	۲) کمترین ـ حالت	ئلاسیکی دارد.
	۳) بیشترین ـ نسبتبه	نرخ بهره كاملاً حساس است.	۴) بیشترین ـ در حا	
-80	چنانچه منحنیهای IS	و LM شکل عادی خود را د	شته باشد، با اعمال یک	سیاست پولی انقباضی کدا
	مورد کاهش نمی یابد؟			
	۱) سرمایه گذاری	۲) ترځ بهره	۳) مصرف	۴) درآمد ملّی
قتصاد	،سنجى:			
-99	برای آزمون معنی داری	همزمان همه ضرایب یک مدل	چهار متغیره، از کدام آ	مون استفاده میشود؟
	F	τ (٢	Xr cr	۴) دوربین ـ واتسون
-84	$=\beta_1+\beta_YX$ در مدل	ln Y ، کشش برابر کدام است؟		
	$\beta_{\gamma}(\frac{1}{X})$ (1		$\beta_{\gamma}(\frac{X}{Y})$ (7	
	β _τ (Υ) (٣		$\beta_{\tau}(X)$ (*	
-81		$\mathbf{R}^{Y} = \circ_{I}$ مقدار $\mathbf{X} = \mathbf{\beta}_{\circ}$ ا		ح است؟
	۱) متغیرهایی که در مد	ل نیستند ۸۸ درصد تغییرات	Y را توضیح میدهند.	
	۲) متغیر X، ۸۸ درصد	تغییرات Y را توضیح میدهند		
	۳) متغیر ۲، ۸۸ درصد	تغییرات X را توضیح میدهد.		
	۴) متغیر X، ۱۲ درصد	تغییرات Y را توضیح میدهد.		
-89	اگر در یک مدل ۱۰۰=	: RSS = ۲۰ ، TSS باشد، مق	دار ESS کدام است؟	
	$\frac{1}{\Delta}$ ()	۷) ۵۵	۸∘ (۴	170 (4
-7.	کدامیک از مدلها با S	OL قابل بر آورد نیست؟		
	$Y_i = \beta_\circ + \beta_1 \sqrt{X} + u_i$ (1) $Y_i = \beta_\circ + \beta_1 X + u_i$ (1)			
	$\sqrt{\beta_{\circ} + \beta_{\circ} X} + u_{i}$ (*	$Y_i =$	$_{c}+\beta _{1}\frac{1}{X}+u_{i}$ (*	$Y_i = I$
-٧1	اگر مقدار d دوربین وات	سون برابر ۲ باشد، در این صور	ت ضریب خود همبستگ	ل برابر كدام است؟
	∞ (1		-1 (4	
	1.1		۴) صفر	





صفحه ۱۲	144 A	د کشاورزی (کد ۱۳۰۴)	تصاد
Y است. هم Y و هم X برحسب	$Y_i = 7/410 + 9/417 X_i$ بهصورت '	\mathbf{X} رگرسیون بر آوردشده برای رابطه بین \mathbf{X} و	-٧
، کدام مورد درست است؟	سب میلیون ریال باشند، دراینصورت	میلیارد ریال هستند. اگر هر دو \mathbf{Y} و \mathbf{X} برحد	
$Y_i = r$	$V^{1\Delta+V}$	$Y_i = r v \cdot \Delta + \circ / v \cdot r X_i$ ()	
$Y_i = \circ_/ \circ \circ TY1 \Delta$	+0/00118Xi (4	$Y_i = r v v \Delta + v v r X_i$ (r	
	ی رگرسیونی استفاده میشود؟	روش GLS بهمنظور کدام مورد در مدلها	-٧
بستگی	۲) شناسایی خودهم	۱) رفع همخطی	
يانس	۴) رفع ناهمسانی وار	۳) شناسایی ناهمسانی واریانس	
	دوربین ــ واتسون بهره گرفت؟	در کدامیک ازمعادلات نمی توان از آزمون	-٧
	$Y_t = \beta_t X_t$ (7	$Y_t = \beta_1 + \beta_Y X_{Yt} + \beta_Y X_{Yt} $ (1)	
Y	$t_t = \beta_1 + \beta_7 X_t^7 $ (*	$Y_t = \beta_1 + \beta_2 X_t$ (4	

 $Y_i = 0/4 + 0/9 \ln X_i$ در مدل رگرسیونی $Y_i = 0/4 + 0/9 \ln X_i$ کدام عبارت درست است؟

۱) اگر X یک درصد افزایش یابد، Y به اندازه $9/\circ$ واحد افزایش می یابد.

۲) اگر X یک واحد افزایش یابد، Y به اندازه $9 \circ \circ \circ \circ$ واحد افزایش می یابد.

۳) اگر X یک درصد افزایش یابد، Y به اندازه ۶۰ درصد افزایش می یابد.

۴) اگر X یک واحد افزایش پاید، Y به اندازه ۶۰ واحد افزایش می پاید.

۷۶− با فرض اینکه بین X و Y یک رابطه خطی برقرار باشد، با استفاده از روش حداقل مربعات و مفروضات زیر اً و بβ كدامند:

$$\begin{split} \sum X_i &= \text{fo} \qquad , \qquad \sum Y_i &= \text{fo} \qquad , \qquad \sum X_i Y_i = \text{foo} \\ \sum X_i^{\text{f}} &= \text{foo} \qquad , \qquad \sum Y_i^{\text{f}} &= \text{foo} \qquad , \qquad N = \text{f} \\ & \hat{\beta}_1 &= \text{o}/\Delta \qquad \hat{\beta}_{\text{f}} &= \text{o}/\Delta \qquad (\text{for}) \\ & \hat{\beta}_1 &= \text{o}/\Delta \qquad \hat{\beta}_{\text{f}} &= \text{for} \qquad (\text{for}) \\ & \hat{\beta}_1 &= \text{o}/\Delta \qquad \hat{\beta}_{\text{f}} &= \text{for} \qquad (\text{for}) \end{split}$$

۷۷ - برای نشان دادن منحنی فیلییس که رابطه نرخ دستمزد و نرخ بیکاری را نشان میدهد، از کدام مدل استفاده میشود؟ ۴) معکوس ۳) چندجملهای ا) نیمهلگاریتمی
 ۲) تمام لگاریتمی

 $\overline{X}= \Delta\circ$ ، $\overline{Y}=11$ ، $\hat{\beta}_1=\circ/18\Delta$ اگر در یک مدل دو متغیره $Y=\beta_o+\beta_1X+u$ ، ضریب برآورد شده -VAمقدار ، أ كدام است؟

> 1/0 (F/1 (4 T, VA (T T/TO ()

 (R^7) تعداد نمونهها برابر با ۱۳ و ضریب تعیین $Y = \beta_o + \beta_1 X_1 + \beta_7 X_7 + u$ و ضریب تعیین برابر با \wedge باشد، دراین صورت مقدار F چقدر است \circ

> 11/4 (To (4 T/A ()

ست \overline{R}^{γ} اگر در یک مدل دومتغیره مقدار $\overline{R}^{\gamma} = 0/\Lambda$ و $R^{\gamma} = 0/\Lambda$ باشد، دراین صورت مقدار \overline{R}^{γ} کدام است 0/1/ (4 0,49 (1 0/17 (4 0,80 (1

۸۱ - اگر دو مدل دارای تعداد متغیرهای یکسان باشند، برای مقایسه این دو مدل از کدام گزینه می توان استفاده نمود؟

RT , RT (F R' (T RT (T 1.0



呂 در صورت وجود هرگونه پرسش و ابهام با شماره ۹۰۹۵۲۵۲۹ تماس بگیرید. irantahsil.org

شت مقدار $\hat{\sigma}^{\gamma}$ چقدر است $\mathbf{n}=\gamma$ و $\mathbf{r}=\mathbf{n}$ باشد، مقدار $\hat{\sigma}^{\gamma}$ چقدر است $\mathbf{r}=\gamma$

14 (4

۸۳ وجود هم خطی در یک مدل، باعث بروز کدام یک از موارد می شود؟

- ۱) ضریب تعیین بزرگتر _ واریانس بزرگتر _ خطای استاندارد کوچکتر
- ۲) واریانس بزرگ تر تخمین زنها ـ تعداد کمتری از مقادیر t معنی دار بوده ـ فاصله اطمینان بزرگ تر
- ۳) واریانس کوچکتر تخمینزنها ـ تعداد کمتری از مقادیر t معنی دار بوده ـ فاصله اطمینان کوچکتر
 - ۴) فاصله اطمینان بزرگتر ـ واریانس کوچکتر تخمینزنها ـ ضریب تعیین بزرگتر

۸۴- کدام مورد، جزو پیامدهای واریانس ناهمسانی است؟

- ۱) ضریب تعیین R بیشتر از مقدار واقعی خود میباشد.
 - ۲) خطای استاندارد ضرایب کماکان واقعی میباشند.
 - ۳) تخمینزنهای OLS غیراریب میباشند.
- ۴) تخمینزنهای OLS کارا و دارای حداقل واریانس نمی باشند.

۸۵- کدامیک از موارد، باعث به وجود آمدن خودهمبستگی در یک مدل می شود؟

- () مدل های با وقفه زمانی ـ وجود خطای تصریح در مدل ـ تئوری منحنی های تارعنکبوتی
 - ۲) غیراستاندارد بودن آمار _ توزیع غیرنرمال متغیرهای مستقل _ اریب در اندازه نمونهها
 - ۳) مدلهای با وقفه زمانی ـ مدلهای آزمون و خطا ـ تئوری منحنیهای تارعنکبوتی
- ۴) وجود خطای تصریح در مدل ـ توزیع غیرنرمال متغیرهای مستقل ـ مدلهای أزمون و خطا

اقتصاد منابع طبيعي:

٨٤ نقطه تعادل ميزان برداشت يک منبع طبيعي کدام نقطه ميباشد؟

٢) تقاضًا = درآمد نهايي

۱) درآمد نهایی = هزینه نهایی اجتماعی

۴) میزان تقاضای اجتماعی = درآمد نهایی اجتماعی

- ٣) قيمت = هزينه نهايي اجتماعي
- ۸۷ اگر دولت برای برداشت و بهرهبرداری از یک منبع طبیعی یارانه پرداخت نماید، دراین صورت کدام مورد اتفاق میافتد؟
 - ۱) انتقال منحنی هزینه نهایی اجتماعی به سمت چپ
 - ۲) انتقال منحنی هزینه نهایی اجتماعی به سمت راست
 - ۳) انتقال منحنی هزینه نهایی بهرهبردار به سمت چپ
 - ۴) انتقال منحنی هزینه نهایی بهرهبردار به سمت راست

۸۸- کدامیک از عوامل بر تمایل پرداخت یک فرد مؤثر است؟

- ۱) تحصیلات _ قدرت مالی _ تمایل به ورزش _ غلاقمندی به تفریح _ قیمت منبع طبیعی
 - ۲) شغل _ تحصیلات _ قدرت مالی _ عضویت در نهادهای زیست محیطی
 - ٣) تحصيلات ـ سن ـ اندازه خانوار ـ محل زندگي ـ آبوهوا
 - ۴) تجربه _ دانش _ توانایی مالی _ محل زندگی

۸۹ تمایل به پرداخت یک فرد برای حفظ یک منبع طبیعی برابر کدام است؟

- ۱) سطح زیرمنحنی عرضه
- ۲) سطح زیرمنحنی تقاضا
- ۳) سطح زیرمنحنی هزینه نهایی
- ۴) بخشی از سطح زیرمنحنی تقاضا که بالاتر از قیمت تعادلی است.

🔀 در صورت وجود هرگونه پرسش و ابهام با شماره 🗸 ۱۹۹۹ ۹۹۹ تماس بگی





صفحه ۱۴ اقتصاد کشاورزی (کد ۱۳۰۴) 144 A -٩- در اقتصاد شیلات، شاخص MSY چه چیزی را نشان می دهد؟ ۲) برداشت بهینه اقتصادی ۱) برداشت بهینه بیولوژیکی ۳) حداکثر سود بهینه اقتصادی صبد ۴) حداکثر سود حاصل از صید عوامل مؤثر بر ارزش اقتصادی زمین کدام موارد هستند؟ ١) فاصله تا شهرها _ الگوى كشت محصولات _ بهرهورى زمين _ نرخ بهره بانكى ۲) رقابت سایر بخشهای اقتصادی ـ حمایتهای دولت ـ دسترسی به نهادهها ـ کیفیت خاک ۳) خواص فیزیکی و بیولوژیکی خاک ـ موقعیت جغرافیایی ـ قیمت محصولات کشاورزی ۴) کیفیت خاک ـ رقابت بخشهای اقتصادی ـ فاصله تا مراکز مصرف ـ ارزش وجودی زمین ۹۲ کدام یک، تئوری رانت زمین را ارائه نمود؟ ۴) يارتو ۳) ریکاردو ۲) کینز ۱) آدام اسمیت ٩٣ - ویژگیهای مهم زمین کدام هستند؟ ۱) مستهلک نمی شود _ تفاوت در موقعیت مکانی _ ناهمگن بودن ۳) همگن بودن _ غیرقابل مستهلک _ تفاوت در موقعیت مکانی ٣) ارزش یکسان _ قابل مستهلک _ بادوام بودن ۴) همگن _ قابل استهلاک _ موقعیتهای مکانی متفاوت ۹۴- کدام مورد درخصوص جنگلها درست است؟ ۱) دارای وظایف و خدمات چندگانه ۲) منبع تجدیدناپذیر ۴) دارای رشد ثابت در طول زمان ۳) دارای رشد اولیه نزولی و سیس صعودی ۹۵ زمان بهینه قطع درخت وقتی است که بازده خالص سرمایه گذاری در کاشت درخت با کدام مورد برابر باشد؟ ۱) در آمد سرمایه گذاری در کشور سرمایه ۲) هزینههای کاشت درخت ۴) یازده سایر سرمایه گذاریها ۳) درآمد سرمایه گذاریهای دولتی ۹۶ اقتصاددانان کلاسیک در مورد زمین معتقد بودند که زمین واست. است. ۲) هزینه فرصت ندارد _ عرضه آن ثابت ۱) هزینه فرصت ندارد _ عامل تولید ۴) هزینه فرصت ندارد _ بی دوام ٣) بي دوام بوده _ عامل توليد ۹۷- رانت یعنی تفاوت بین که با استفاده از یک منبع طبیعی تولید میشود و هزینههایی که صرف می شود. ۱) ارزش نهادههایی ـ برای تبدیل آن منبع طبیعی به کالا ۲) قیمت کالایی ـ برای تهیه نهادههای مصرفی ٣) قيمت كالايي ـ براي تبديل أن منبع طبيعي به كالا ۴) قیمت کالایی ـ برای سرمایه گذاری ۹۸- کاهش هزینه برداشت از جنگل، عمر درخت را چه تغییری می دهد؟ ٢) افزايش ميدهد. ۱) کاهش میدهد. ۳) در ابتدا افزایش و سیس کاهش می دهد. ۴) تغییری نمی دهد. 99- در روش ارزش گذاری مشروط (CVM) تلاش می شود تا افراد تحت سناریوهای بازار

۲) هزینه آشکارشده ـ فرضی ۴) تمایل به پرداخت ـ فرضی

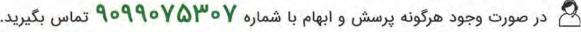
۱) بودجه ـ فرضي

تعیین شود.

۳) هزينه پرداختي ـ واقعي









(۱) اجتماعی (۲) بیوسته (۲) بیوسته (۲) کیفی (۱۰- برای ارزش گذاری مجموعههای سیاحتی و تفریحی از کدام روش استفاده می شود? (۱) هزینه سفر (۲) فرزینه سفر (۲) ارزش گذاری بازاری (۲) برزش گذاری بازاری (۲) برزش گذاری بازاری (۲) بیفت گذاری بازاری (۲) بیفت کناری بازاری (۲) بیفت گذاری بازاری (۲) بیفت کناری به بیفت کناری به بیفت کناری به بیفت کناری بازاری (۲) بیفت کناری به بیفت کناری و تولید کنندگان (۲) به بیفت کناری بیف		فیمت تابعی از کدام متغیر است؟	کیفی (Hedonic Price)، ف	در روش قیمت گذاری	-)++
() هزینه سفر () ارتب سفر () ارتب گذاری کیفی () ارتب گذاری بازاری کسفی () ارتب گذاری بازاری کسفی () ارتب گذاری بازاری () است مقدار عرضه منبع طبیعی در سال یک $S = S$ و مقدار عرضه منبع طبیعی طی دو دوره باشد. در این صورت در مورد آب یک رودانه کدام صادق است () $S = S$ () () () $S = S$ () () () $S = S$ () () () () () () () () () () () () ()	۴) کمی	۳) کیقی	۲) پیوسته	۱) اجتماعی	
7) قیمتگذاری کیفی $S_1 = S_1$ و مقدار عرضه منبع طبیعی در سال صفر $S_2 = S_1$ و مقدار عرضه منبع طبیعی در سال یک $S_1 = S_2$ و مقدار عرضه منبع طبیعی طی دو دوره باشد، دراین صورت در مورد آب یک رودخانه گدام صادق است تغییرات در عرضه منبع طبیعی طی دو دوره باشد، دراین صورت در مورد آب یک رودخانه گدام صادق است تغییرات در عرف مقد به تعریب نشان دهد مرضه یک منبع طبیعی قابل بازیافت صحیح است $S_1 = S_2$ ($S_2 = S_3$, $S_3 = S_4$ ($S_1 = S_4$, $S_2 = S_5$, $S_3 = S_4$) $S_1 = S_4$ ($S_2 = S_4$) $S_1 = S_4$ ($S_3 = S_4$) $S_4 = S_5$ ($S_4 = S_4$) $S_5 = S_5$ ($S_5 = S_4$) $S_5 = S_4$		از کدام روش استفاده میشود؟	موعههای سیاحتی و تفریحی	برای ارزش گذاری مجم	-1+1
1-1- اگر مقدار عرضه منبع طبیعی در سال صفر = $.8$ و مقدار عرضه منبع طبیعی در سال یک = $.8$ تغییرات در عرضه منبع طبیعی طی دو دوره باشد، در این صورت در مورد آب یک رودخانه کدام صادق است تغییرات در عرضه منبع طبیعی طی دو دو دوره باشد، در این صورت کدام بختی در دوره صفر، دوره یک و تغییرات آن طر دو دوره باشند. در این صورت کدام یک در مورد یک منبع طبیعی قابل بازیافت صعیح است $$ () $$		۲) ارزش گذاری مشروط		۱) هزینه سفر	
1-1- اگر مقدار عرضه منبع طبیعی در سال صفر = $.8$ و مقدار عرضه منبع طبیعی در سال یک = $.8$ تغییرات در عرضه منبع طبیعی طی دو دوره باشد، در این صورت در مورد آب یک رودخانه کدام صادق است تغییرات در عرضه منبع طبیعی طی دو دو دوره باشد، در این صورت کدام بختی در دوره صفر، دوره یک و تغییرات آن طر دو دوره باشند. در این صورت کدام یک در مورد یک منبع طبیعی قابل بازیافت صعیح است $$ () $$		۴) قیمت گذاری بازاری		۳) قیمتگذاری کیفی	
 S₁ = S₂ (f S₁ = AS (r)	ΔS سال یک $S_1=S_1$ و	؛ و مقدار عرضه منبع طبیعی در	$S_{ m o}=$ طبیعی در سال صفر	اگر مقدار عرضه منبع	-1.7
 ۱۳- اگر م. S. م. S. م. به ترتیب نشان دهنده عرضه یک منبع طبیعی در دوره صفر، دوره یک و تغییرات آن طرد دوره باشند. در این صورت کدام یک در مورد یک منبع طبیعی قابل بازیافت صحیح است؟ دو دوره باشند. در این صورت کدام یک ۲ م > ۵ > ۳ م > ۵ > ۱۰۶ مختی تقاضای کل یک کالای عمومی چگونه قابل محاسبه است؟	،خانه کدام صادق است!	دراین صورت در مورد آب یک رود	ع طبیعی طی دو دوره باشد،	تغییرات در عرضه منب	
دو دوره باشند. در این صورت کدام یک در مورد یک منبع طبیعی قابل بازیافت صحیح است؟ - ۱۰۴ منحنی تقاضای کل یک کالای عمومی چگونه قابل محاسبه است؟ - ۱۰۶ منحنی تقاضای کل یک کالای عمومی چگونه قابل محاسبه است؟ - ۱۰۵ مجموع تمایل به پرداخت افراد جامعه - ۱۰۵ بروش عافتی تقاضاهای انفرادی - ۱۰۵ بروش Hedonic Price می المورد ال	$\mathbf{S}_{1} = \mathbf{S}_{\circ}$ (4	$S_1 = \Delta S$ (τ	$\Delta > 0$ (Y	$\Delta S < \circ$ ()	
۱۰ مجموع تمایل به پرداخت افراد جامعه ۱۰ محموع تمایل به پرداخت افراد جامعه ۱۰ مجموع تمایل به پرداخت افراد عارف ۱۲ مجموع تقاضای مصرف کنندگان و تولید کنندگان ۱۰ غیرمستقیم ۱۰ معروی به Hedonic Price برائی ارزش گذاری کدام ارزش یک منبع طبیعی استفاده می شود؟ ۱۱ غیرمستقیم ۱۱ معرفی افزیند درست است کشاورزی: ۱۱ معنوی تقاضای مین تمایل بحث می کنند، اغلب روی اهمیت کدام یخش تأکید می کنند؟ ۱۱ معنوی استفادی مین تغییرات اقتصادی و توسعه اقتصادی میین تغییرات سیاسی در شاخصهای اصلی جامعه است. ۱۲ رشد اقتصادی مبین تغییرات کمی و توسعه اقتصادی مبین تغییرات کمی در شاخصهای اصلی جامعه است. ۱۲ رشد اقتصادی مبین تغییرات کمی و توسعه اقتصادی مبین تغییرات کمی در شاخصهای اصلی جامعه است. ۱۲ رشد اقتصادی مبین تغییرات کمی و توسعه اقتصادی مبین تغییرات کمی در شاخصهای اصلی جامعه است. ۱۲ تغییر تکنولوژی هارود یک حدفاصل بین دو تکنولوژی، هارود و سولو است. ۱۲ تغییر تکنولوژی سولو یک حدفاصل بین دو تکنولوژی، هارود و هیکس است. ۱۲ تغییر تکنولوژی سولو یک حدفاصل بین دو تکنولوژی، هارود و هیکس است. ۱۲ تغییر تکنولوژی مولود یک حدفاصل بین دو تکنولوژی، هارود و هیکس است. ۱۲ تغییر تکنولوژی مولود یک حدفاصل بین دو تکنولوژی، هارود و هیکس است. ۱۲ تغییر تکنولوژی مولود یک حدفاصل بین دو تکنولوژی، هارود و هیکس است. ۱۲ تغییر تکنولوژی مولود یک حدفاصل بین دو تکنولوژی، هارود و هیکس است. ۱۲ تغییر تکنولوژی مولود یک بدخش کشاورژی کار آیی لازم را ندارد. ۱۲ مدف اصلی الگوی اقتصاد دوبخشی فی و رانیس کدام مورد است؟ ۱۲ نشان دهد که با انتقال نیروی کار مازاد از بخش کشاورژی به صنعت، اقتصاد می تواند کامار تجاری و توسعهیافته شود که با انتقال نیروی کار مازاد از بخش کشاورژی به صنعت، اقتصاد می تواند کامار تجاری و توسعهیافته شود که با انتقال نیروی کار مازاد از بخش کشاورژی به صنعت، اقتصاد که ام مورد است؟	ہ یک و تغییرات آن طی	ت منبع طبیعی در دوره صفر، دوره	ترتيب نشان دهنده عرضه يك	اگر مS ₁ ،S ₀ و ΔS به	-1.4
 ۱۰۴ منحنی تقاضای کل یک کالای عمومی چگونه قابل محاسبه است؟ ۱) مجموع تعایل به پرداخت افراد جامعه ۲) جمع تفقی تقاضاهای انفرادی ۳) جمع تفقی تقاضاهای انفرادی ۱۰۵ مجموع تعایل به پرداخت افراد جامعه ۱۰۵ جمع تفقی تقاضاهای انفرادی ۲) مستفیم ۱) غیرمستقیم ۳) مستفیم ۱) مصرفی استفاده می شود؟ ۱۰۶ متخصصینی که روی رشد نامتعادل بحث می کنند، اغلب روی اهمیت کدام یخش تأکید می کنند؟ ۱۰۷ صنعت ۱) صنعت ۳) کشاورزی: ۱) کشاورزی: ۲) کشاورزی: ۱) کشاورزی به تغییرات اقتصادی و توسعه اقتصادی مبین تغییرات سیاسی در شاخصهای اصلی جامعه است. ۲) رشد اقتصادی مبین تغییرات اقتصادی و توسعه اقتصادی مبین تغییرات کمی در شاخصهای اصلی جامعه است. ۳) رشد اقتصادی مبین تغییرات کمی و توسعه اقتصادی مبین تغییرات کمی در شاخصهای اصلی جامعه است. ۱) رشد اقتصادی مبین تغییرات کیفی و توسعه اقتصادی مبین تغییرات کمی در شاخصهای اصلی جامعه است. ۱) تغییر تکنولوژی هارود یک حدفاصل بین دو تکنولوژی، هارود و سولو است. ۲) تغییر تکنولوژی سولو یک حدفاصل بین دو تکنولوژی، هارود و هیکس است. ۳) تغییر تکنولوژی سولو یک حدفاصل بین دو تکنولوژی، هارود و هیکس است. ۱) شان دهد که با انتقال نیروی کار مازاد از بخش کشاورزی، به صنعت، رشد اقتصادی کاهش می یابد. ۳) نشان دهد که با انتقال نیروی کار مازاد از بخش کشاورزی، صفر است. ۳) نشان دهد که با انتقال نیروی کار مازاد از بخش کشاورزی، به صنعت، اقتصاد می تواند کاما تجاری و توسعه یافته شود که با انتقال نیروی کار مازاد از بخش کشاورزی به صنعت، اقتصاد می تواند کاما تجاری و توسعه یافته شود کام مورد است؟ ۳) نشان دهد و موقعیت آنها در اقتصاد ۳) عدم وجود بازارهای انحصاری در اقتصاد 	ح است؟	ب منبع طبيعي قابل بازيافت صحي	صورت کدامیک در مورد یک	دو دوره باشند، در این	
() مجموع تمایل به پرداخت افراد جامعه ۲) جمع عمودی تقاضاهای انفرادی ۳) جمع افقی تقاضاهای انفرادی ۴) جمع افقی تقاضاهای انفرادی ۴) جمع تقاضای مصرف کنندگان و تولید کنندگان و تولید کنندگان و تولید کنندگان و تولید کنندگان (۱) غیرمستقیم ۲) مستقیم ۲) مستقیم ۱) مصرفی ۳) مصرفی ۲) مصرفی ۱) مصرفی ۱) مصرفی ۱) مصرفی ۱۱ مصرفی ۱۹ مصرفی اصلی جامعه است. ۱۹ مصرفی ۱۹ مصرفی اصلی جامعه است. ۱۹ مصرفی مصرفی مصرفی اصلی جامعه است. ۱۹ مصرفی مصرفی اصلی جامعه است. ۱۹ مصرفی ۱۹ مصرفی اصلی جامعه است. ۱۹ مصرفی اصلی جامعه است. ۱۹ مصرفی اصلی المصرفی مصرفی است. ۱۹ مصرفی اصلی المصرفی المصرفی المصرفی المصرفی المصرفی المصرفی المصرفی ۱۹ مصرفی المصرفی المصرفی المصرفی المصرفی المصرفی المصرفی ۱۹ مصرفی المصرفی المصرفی المصرفی المصرفی المصرفی المصرفی ۱۹ مصرفی المصرفی المصرفی ۱۹ مصرفی المصرفی المصرفی المی المصرفی المصرفی المی المصرفی المصرفی المی المی المصرفی المی المی المی المی المی المی المی الم	$\Delta S = \circ \ (f$	$\Delta S < 0$ (4	$\Delta S > 0$ (T	$S_{\circ} = S_{\setminus} (1)$	
 ۳) جمع افقی تفاضاهای انفرادی ۱۰۵ - از روش Price بیزی الطحند الطورات المی از روش که منبع طبیعی استفاده می شود? ۱۰ غیرمستقیم ۲) مستقیم ۳) مصرفی ۳) مصرفی ۱۰۶ میراثی ۱۰۶ میراثی ۱۰۶ میراثی ۱۰۶ میراثی ۱۰۶ میراثی ۱۰۰ منبت کشاورزی: ۲) کشاورزی ۳) نفت کدام گزینه درست است؟ ۲) رشد اقتصادی مبین تغییرات اقتصادی و توسعه اقتصادی مبین تغییرات سیاسی در شاخصهای اصلی جامعه است. ۲) رشد اقتصادی مبین تغییرات کمی و توسعه اقتصادی مبین تغییرات کیفی در شاخصهای اصلی جامعه است. ۳) رشد اقتصادی مبین تغییرات کمی و توسعه اقتصادی مبین تغییرات کمی در شاخصهای اصلی جامعه است. ۱۲) رشد اقتصادی مبین تغییرات کمی و توسعه اقتصادی مبین تغییرات کمی در شاخصهای اصلی جامعه است. ۱۲) تغییر تکنولوژی هیکس یک حدفاصل بین دو تکنولوژی، هارود و سولو است. ۲) تغییر تکنولوژی هارود یک حدفاصل بین دو تکنولوژی، هیکس و سولو است. ۳) تغییر تکنولوژی سولو یک حدفاصل بین دو تکنولوژی، هارود و هیکس است. ۱۲) تغییر تکنولوژی هارود یک حدفاصل بین دو تکنولوژی، هیکس و سولو است. ۱۲) نشان دهد که با انتقال نیروی کار مازاد از بخش کشاورزی به صنعت، رشد اقتصادی کاهش می باید. ۳) نشان دهد که با انتقال نیروی کار مازاد از بخش کشاورزی، به صنعت، رشد اقتصادی کاهش می باید. ۳) نشان دهد که با انتقال نیروی کار مازاد از بخش کشاورزی، به صنعت، رشد اقتصادی کاهش می و توسعه یافته شود ۳) نشان دهد که با انتقال نیروی کار مازاد از بخش کشاورزی، به صنعت، رشد اقتصادی کاهش می و توسعه یافته شود ۱۱) عدم و جود بازارهای انحصاد و نیروهای اصلی تعیین کننده رشد اقتصادی کدام مورد است؟ ۳) عدم و جود بازارهای انحصادی در اقتصاد ۳) عدم و جود بازارهای انحصادی در اقتصاد ۳) عدم و جود بازارهای انحصادی در اقتصاد 		محاسبه است؟	ت کالای عمومی چگونه قابل	منحنی تقاضای کل یک	-1.4
۱۰۱- از روش Hedonic Price برای ارزش گذاری کدام ارزش یک منبع طبیعی استفاده می شود؟ ۱) غیرمستقیم ۲) مستقیم ۲) مستقیم ۱۰ مصرفی ۱۰ مصرفی ۱۰ مصرفی ۱۰ مصرفی ۱۰ مصرفی ۱۰ میراثی ۱۰ متحصینی کد روی رشد نامتعادل بحث می کنند، اغلب روی اهمیت کدام یخش تأکید می کنند؛ ۱۱ صنعت ۲) کشاورزی: ۴) نفت ۴) معدن ۱۰ رشد اقتصادی، معادل توسعه است. ۱۲ کشاورزی مبین تغییرات سیاسی در شاخصهای اصلی جامعه است. ۱۲ رشد اقتصادی مبین تغییرات اقتصادی و توسعه اقتصادی مبین تغییرات سیاسی در شاخصهای اصلی جامعه است. ۱۳ رشد اقتصادی مبین تغییرات کیفی در شاخصهای اصلی جامعه است. ۱۳ رشد اقتصادی مبین تغییرات کیفی در شاخصهای اصلی جامعه است. ۱۳ رشد اقتصادی مبین تغییرات کیفی در شاخصهای اصلی جامعه است. ۱۳ تغییر تکنولوژی مبین تغییرات کیفی در شاخصهای اصلی جامعه است. ۱۱ تغییر تکنولوژی هرود یک حدفاصل بین دو تکنولوژی، هارود و سولو است. ۱۲ تغییر تکنولوژی سولو یک حدفاصل بین دو تکنولوژی، هارود و هیکس است. ۱۳ تغییر تکنولوژی سولو یک حدفاصل بین دو تکنولوژی، هارود و هیکس است. ۱۳ شهی کدام اصلی الگوی اقتصاد دوبخشی فی و رانیس کدام مورد است؟ ۱۴ شهی کدام ۲۰ نشان دهد که با انتقال نیروی کار مزاد از بخش کشاورزی به صنعت، رشد اقتصادی کاهش می یابد. ۱۳ به تقیده اقتصاددانان عناصر و نیروهای اصلی تغیین کننده رشد اقتصادی کدام مورد است؟ ۱۴ نشان دهد که با انتقال نیروی کار مزاد از بخش کشاورزی به صنعت، و تفتاد کاملاً تجاری و توسعه یافته شود ۱۳ به عقیده اقتصاددانان عناصر و نیروهای اصلی تغیین کننده رشد اقتصادی کدام مورد است؟ ۱۳ عمده و وقعیت آنها در اقتصاد ۲) وجود بازارهای رقابتی در اقتصاد ۲) وعود بازارهای انحصاری در اقتصاد ۴) هیچ کدام	انفرادى	۲) جمع عمودی تقاضاهای	داخت افراد جامعه	۱) مجموع تمایل به پر	
(۱) غیرمستقیم (۱) مستقیم (۱) مستقیم (۱) مصرفی (۱۰ متخصصینی کدام پخش تأکید می کنند؟ (۱- متخصصینی که روی رشد نامتعادل بحث می کنند، اغلب روی اهمیت کدام پخش تأکید می کنند؟ (۱) صنعت (۱) صنعت (۱) کشاورزی (۱۰ کشاور	ندگان و تولیدکنندگان	۴) جمع تقاضای مصرفکنن	ی انفرادی	۳) جمع افقی تقاضاها:	
اقتصاد توسعه و سیاست کشاورزی: (۱- متخصصینی که روی رشد نامتعادل بحث می کنند، اغلب روی اهمیت کدام یخش تأکید می کنند؟ (۱- منعت (۱۰ منعت (۱۰ کشاورزی)	می شود؟	ارزش یک منبع طبیعی استفاده م	Hed برای ارزش گذاری کدام	از روش lonic Price	-1+4
 ۱۰۶- متخصصینی که روی رشد نامتعادل بحث می کنند، اغلب روی اهمیت کدام بخش تأکید می کنند؟ ۱۰۷- کدام گزینه درست است؟ ۱۱ رشد اقتصادی، معادل توسعه است. ۲۱ رشد اقتصادی مبین تغییرات اقتصادی و توسعه اقتصادی مبین تغییرات سیاسی در شاخصهای اصلی جامعه است. ۳) رشد اقتصادی مبین تغییرات کمّی و توسعه اقتصادی مبین تغییرات کیفی در شاخصهای اصلی جامعه است. ۴) رشد اقتصادی مبین تغییرات کیفی و توسعه اقتصادی مبین تغییرات کمی در شاخصهای اصلی جامعه است. ۱۰۸- کدام مورد درست است؟ ۲) تغییر تکنولوژی هیکس یک حدفاصل بین دو تکنولوژی، هارود و سولو است. ۳) تغییر تکنولوژی هارود یک حدفاصل بین دو تکنولوژی، هارود و هیکس است. ۴) میچ کدام ۱۱ نشان دهد که بخش کشاورزی کار آیی لازم را ندارد. ۲) نشان دهد که با انتقال نیروی کار امزاد از بخش کشاورزی، صفر است. ۳) نشان دهد که با انتقال نیروی کار مازاد از بخش کشاورزی، صفر است. ۴) نشان دهد که با انتقال نیروی کار مازاد از بخش کشاورزی، صفر است. ۴) نشان دهد که با انتقال نیروی کار مازاد از بخش کشاورزی، صفر است. ۴) نشان دهد که با انتقال نیروی کار مازاد از بخش کشاورزی، و تعیمین کننده رشد اقتصادی کاهش می بابد. ۱۱ به عقیده اقتصاددانان عناصر و نیروهای اصلی تغیین کننده رشد اقتصادی کدام مورد است؟ ۱۱ عوامل تولید و موقعیت آنها در اقتصاد ۲۱ عوامل تولید و موقعیت آنها در اقتصاد ۳۱ عدم وجود بازارهای انحصاری در اقتصاد ۳۱ عدم وجود بازارهای انحصاری در اقتصاد ۳۱ عدم وجود بازارهای انحصاری در اقتصاد 	۴) میراثی	۳) مصرفی	۲) مستقیم	۱) غيرمستقيم	
۱۰ صنعت ۲ کدام گزینه درست است؟ ۱۰ رشد اقتصادی، معادل توسعه است. ۲ رشد اقتصادی مبین تغییرات اقتصادی و توسعه اقتصادی مبین تغییرات سیاسی در شاخصهای اصلی جامعه است. ۳ رشد اقتصادی مبین تغییرات اقتصادی و توسعه اقتصادی مبین تغییرات سیاسی در شاخصهای اصلی جامعه است. ۳ رشد اقتصادی مبین تغییرات کیفی و توسعه اقتصادی مبین تغییرات کیفی در شاخصهای اصلی جامعه است. ۱۰ رشد اقتصادی مبین تغییرات کیفی و توسعه اقتصادی مبین تغییرات کمی در شاخصهای اصلی جامعه است. ۱۰ تغییر تکنولوژی هیکس یک حدفاصل بین دو تکنولوژی، هیکس و سولو است. ۳ تغییر تکنولوژی سولو یک حدفاصل بین دو تکنولوژی، هیکس و سولو است. ۱۰ تغییر تکنولوژی سولو یک حدفاصل بین دو تکنولوژی، هارود و هیکس است. ۱۰ منیل دهد که بخش کشاورزی کار آیی لازم را ندارد. ۲ هدف اصلی الگوی اقتصاد دوبخشی فی و رانیس کدام مورد است؟ ۲ نشان دهد که با انتقال نیروی کار مازاد از بخش کشاورزی به صنعت، رشد اقتصادی کاهش می بابد. ۳ نشان دهد که با انتقال نیروی کار مازاد از بخش کشاورزی به صنعت، رشد اقتصادی کاهش می بابد. ۱ به عقیده اقتصاددانان عناصر و نیروهای اصلی تعیین کننده رشد اقتصادی کدام مورد است؟ ۱ عوامل تولید و موقعیت آنها در اقتصاد			ورزي:	د توسعه و سیاست کش ا	اقتصا
۱۰ صنعت ۲ کدام گزینه درست است؟ ۱۰ رشد اقتصادی، معادل توسعه است. ۲ رشد اقتصادی مبین تغییرات اقتصادی و توسعه اقتصادی مبین تغییرات سیاسی در شاخصهای اصلی جامعه است. ۳ رشد اقتصادی مبین تغییرات اقتصادی و توسعه اقتصادی مبین تغییرات سیاسی در شاخصهای اصلی جامعه است. ۳ رشد اقتصادی مبین تغییرات کیفی و توسعه اقتصادی مبین تغییرات کیفی در شاخصهای اصلی جامعه است. ۱۰ رشد اقتصادی مبین تغییرات کیفی و توسعه اقتصادی مبین تغییرات کمی در شاخصهای اصلی جامعه است. ۱۰ تغییر تکنولوژی هیکس یک حدفاصل بین دو تکنولوژی، هیکس و سولو است. ۳ تغییر تکنولوژی سولو یک حدفاصل بین دو تکنولوژی، هیکس و سولو است. ۱۰ تغییر تکنولوژی سولو یک حدفاصل بین دو تکنولوژی، هارود و هیکس است. ۱۰ منیل دهد که بخش کشاورزی کار آیی لازم را ندارد. ۲ هدف اصلی الگوی اقتصاد دوبخشی فی و رانیس کدام مورد است؟ ۲ نشان دهد که با انتقال نیروی کار مازاد از بخش کشاورزی به صنعت، رشد اقتصادی کاهش می بابد. ۳ نشان دهد که با انتقال نیروی کار مازاد از بخش کشاورزی به صنعت، رشد اقتصادی کاهش می بابد. ۱ به عقیده اقتصاددانان عناصر و نیروهای اصلی تعیین کننده رشد اقتصادی کدام مورد است؟ ۱ عوامل تولید و موقعیت آنها در اقتصاد				1 V V 34	
۱۰۱۰ کدام گزینه درست است؟ ۱) رشد اقتصادی، معادل توسعه است. ۲) رشد اقتصادی مبین تغییرات اقتصادی و توسعه اقتصادی مبین تغییرات سیاسی در شاخصهای اصلی جامعه است. ۳) رشد اقتصادی مبین تغییرات کمی و توسعه اقتصادی مبین تغییرات کیفی در شاخصهای اصلی جامعه است. ۴) رشد اقتصادی مبین تغییرات کیفی و توسعه اقتصادی مبین تغییرات کمی در شاخصهای اصلی جامعه است. ۱۰ کدام مورد درست است؟ ۲) تغییر تکنولوژی هیکس یک حدفاصل بین دو تکنولوژی، هارود و سولو است. ۳) تغییر تکنولوژی هارود یک حدفاصل بین دو تکنولوژی، هیکس و سولو است. ۴) تغییر تکنولوژی سولو یک حدفاصل بین دو تکنولوژی، هارود و هیکس است. ۴) هیچکدام ۱۰ نشان دهد که بخش کشاورژی کار آیی لازم را ندارد. ۲) تشان دهد که با انتقال نیروی کار مازاد از بخش کشاورزی به صنعت، رشد اقتصادی کاهش می یابد. ۳) نشان دهد که با انتقال نیروی کار در بخش کشاورزی به صنعت، اقتصادی کاملاً تجاری و توسعه یافته شود ۴) نشان دهد که با انتقال نیروی کار مازاد از بخش کشاورزی به صنعت، اقتصادی کاملاً تجاری و توسعه یافته شود ۱۰ عقیده اقتصاددانان عناصر و نیروهای اصلی تعیین کننده رشد اقتصادی کدام مورد است؟ ۱۱ عوامل تولید و موقعیت آنها در اقتصاد ۳) عدم وجود بازارهای انحصاری در اقتصاد	ید میکنند؟	اغلب روى اهميت كدام يخش تأك	شد نامتعادل بحث می کنند،	متخصصینی که روی ر	-1.9
۱) رشد اقتصادی، معادل توسعه است. ۲) رشد اقتصادی مبین تغییرات اقتصادی و توسعه اقتصادی مبین تغییرات سیاسی در شاخصهای اصلی جامعه است. ۳) رشد اقتصادی مبین تغییرات کمّی و توسعه اقتصادی مبین تغییرات کیفی در شاخصهای اصلی جامعه است. ۴) رشد اقتصادی مبین تغییرات کیفی و توسعه اقتصادی مبین تغییرات کمی در شاخصهای اصلی جامعه است. ۱۰ تغییر تکنولوژی هیکس یک حدفاصل بین دو تکنولوژی، هارود و سولو است. ۳) تغییر تکنولوژی هارود یک حدفاصل بین دو تکنولوژی، هیکس و سولو است. ۴) تغییر تکنولوژی سولو یک حدفاصل بین دو تکنولوژی، هارود و هیکس است. ۴) هیچکدام ۱۰۹ هیچ کدام ۱) نشان دهد که با انتقال نیروی کار آیی لازم را اندارد. ۳) نشان دهد که با انتقال نیروی کار مازاد از بخش کشاورزی به صنعت، رشد اقتصادی کاهش مییابد. ۳) نشان دهد بهرهوری نهایی نیروی کار در بخش کشاورزی به صنعت، رشد اقتصادی کاهش مییابد. ۳) نشان دهد که با انتقال نیروی کار مازاد از بخش کشاورزی به صنعت، وتصاد کاملاً تجاری و توسعهیافته شود ۱۱ به عقیده اقتصاددانان عناصر و نیروهای اصلی تعیین کننده رشد اقتصادی کدام مورد است؟ ۱۱ عوامل تولید و موقعیت آنها در اقتصاد ۳) عدم وجود بازارهای انحصاری در اقتصاد	۴) معدن	۴) نفت	۲) کشاورزی	۱) صنعت	
 ۲) رشد اقتصادی مبین تغییرات اقتصادی و توسعه اقتصادی مبین تغییرات سیاسی در شاخصهای اصلی جامعه است. ۳) رشد اقتصادی مبین تغییرات کمّی و توسعه اقتصادی مبین تغییرات کیفی در شاخصهای اصلی جامعه است. ۴) رشد اقتصادی مبین تغییرات کیفی و توسعه اقتصادی مبین تغییرات کمی در شاخصهای اصلی جامعه است. ۱۰۸ کدام مورد درست است? ۲) تغییر تکنولوژی هیکس یک حدفاصل بین دو تکنولوژی، هارود و سولو است. ۳) تغییر تکنولوژی سولو یک حدفاصل بین دو تکنولوژی، هارود و هیکس است. ۴) هیچ کدام ۱۰۹ هیچ کدام ۱) نشان دهد که بخش کشاورژی کار آیی لازم را ندارد. ۲) نشان دهد که با انتقال نیروی کار مازاد از بخش کشاورزی به صنعت، رشد اقتصادی کاهش می یابد. ۳) نشان دهد که با انتقال نیروی کار مازاد از بخش کشاورزی به صنعت، رشد اقتصادی کاهش می یابد. ۳) نشان دهد که با انتقال نیروی کار مازاد از بخش کشاورزی به صنعت، رشد اقتصادی کاهش می یابد. ۳) نشان دهد که با انتقال نیروی کار مازاد از بخش کشاورزی به صنعت، و توسعه یافته شود که یا در اقتصاد و نیروهای اصلی تعیین کننده رشد اقتصادی کدام مورد است؟ ۱۱- به عقیده اقتصاددانان عناصر و نیروهای اصلی تعیین کننده رشد اقتصادی کدام مورد است؟ ۲) عدام وجود بازارهای انحصاری در اقتصاد ۳) عدام وجود بازارهای انحصاری در اقتصاد ۳) عدم وجود بازارهای انحصاری در اقتصاد ۳) هیچ کدام 			٣٦	کدام گزینه درست اس	-1.7
 ۳) رشد اقتصادی مبین تغییرات کمّی و توسعه اقتصادی مبین تغییرات کیفی در شاخصهای اصلی جامعه است. ۱۰۸ حدام مورد درست است؟ ۱) تغییر تکنولوژی هیکس یک حدفاصل بین دو تکنولوژی، هارود و سولو است. ۲) تغییر تکنولوژی هارود یک حدفاصل بین دو تکنولوژی، هیکس و سولو است. ۳) تغییر تکنولوژی سولو یک حدفاصل بین دو تکنولوژی، هیکس و سولو است. ۴) تغییر تکنولوژی سولو یک حدفاصل بین دو تکنولوژی، هارود و هیکس است. ۴) هیچکدام ۱۰۹ هدف اصلی الگوی اقتصاد دوبخشی فی و رانیس کدام مورد است؟ ۱) نشان دهد که بخش کشاورژی کار آیی لازم را ندارد. ۳) نشان دهد که با انتقال نیروی کار مازاد از بخش کشاورژی، مفر است. ۴) نشان دهد که با انتقال نیروی کار در بخش کشاورژی، به صنعت، رشد اقتصادی کاملاً تجاری و توسعهیافته شود ۴) نشان دهد که با انتقال نیروی کار در بخش کشاورژی به صنعت، اقتصاد میتواند کاملاً تجاری و توسعهیافته شود ۱۱- به عقیده اقتصاددانان عناصر و نیروهای اصلی تعیین کننده رشد اقتصادی کدام مورد است؟ ۱۱- به عقیده اقتصاددانان عناصر و نیروهای اصلی تعیین کننده رشد اقتصادی کدام مورد است؟ ۳) عدم وجود بازارهای انحصاری در اقتصاد 			ال توسعه است.	۱) رشد اقتصادی، معام	
 ۴) رشد اقتصادی مبین تغییرات کیفی و توسعه اقتصادی مبین تغییرات کمی در شاخصهای اصلی جامعه است. ۱۰۸ کدام مورد درست است؟ ۱) تغییر تکنولوژی هیکس یک حدفاصل بین دو تکنولوژی، هارود و سولو است. ۲) تغییر تکنولوژی هارود یک حدفاصل بین دو تکنولوژی، هیکس و سولو است. ۳) تغییر تکنولوژی سولو یک حدفاصل بین دو تکنولوژی، هارود و هیکس است. ۱۰۹ هیچکدام ۱۰۹ هیف اصلی الگوی اقتصاد دوبخشی فی و رانیس کدام مورد است؟ ۱) نشان دهد که بخش کشاورژی کار آیی لازم را ندارد. ۲) نشان دهد که با انتقال نیروی کار مازاد از بخش کشاورزی به صنعت، رشد اقتصادی کاهش می یابد. ۳) نشان دهد که با انتقال نیروی کار مازاد از بخش کشاورزی به صنعت، اقتصاد می تواند کاملاً تجاری و توسعه یافته شود ۴) نشان دهد که با انتقال نیروی کار مازاد از بخش کشاورزی به صنعت، اقتصاد می تواند کاملاً تجاری و توسعه یافته شود ۱۱- به عقیده اقتصاددانان عناصر و نیروهای اصلی تعیین کننده رشد اقتصادی کدام مورد است؟ ۱۱ عوامل تولید و موقعیت آنها در اقتصاد ۳) عدم وجود بازارهای انحصاری در اقتصاد ۳) عدم وجود بازارهای انحصاری در اقتصاد ۳) عدم وجود بازارهای انحصاری در اقتصاد 	صهای اصلی جامعه است	مادی مبین تغییرات سیاسی در شاخه	تغییرات اقتصادی و توسعه اقتص	۲) رشد اقتصادی مبین	
 ۱۰۸ کدام مورد درست است؟ ۱) تغییر تکنولوژی هیکس یک حدفاصل بین دو تکنولوژی، هارود و سولو است. ۲) تغییر تکنولوژی هارود یک حدفاصل بین دو تکنولوژی، هیکس و سولو است. ۳) تغییر تکنولوژی سولو یک حدفاصل بین دو تکنولوژی، هارود و هیکس است. ۹) هیچکدام ۱۰۹ هدف اصلی الگوی اقتصاد دوبخشی فی و رانیس کدام مورد است؟ ۱) نشان دهد که بخش کشاورژی کار آیی لازم را ندارد، ۲) نشان دهد که با انتقال نیروی کار مازاد از بخش کشاورزی به صنعت، رشد اقتصادی کاهش می یابد. ۳) نشان دهد که با انتقال نیروی کار مازاد از بخش کشاورزی به صنعت، اقتصاد می تواند کاملاً تجاری و توسعه یافته شود ۴) نشان دهد که با انتقال نیروی کار مازاد از بخش کشاورزی به صنعت، اقتصاد می تواند کاملاً تجاری و توسعه یافته شود ۱۱۰ به عقیده اقتصاددانان عناصر و نیروهای اصلی تعیین کننده رشد اقتصادی کدام مورد است؟ ۱۱) عوامل تولید و موقعیت آنها در اقتصاد ۳) عدم وجود بازارهای انحصاری در اقتصاد ۳) عدم وجود بازارهای انحصاری در اقتصاد 	های اصلی جامعه است.	ی مبین تغییرات کیفی در شاخصه	تغییرات کمّی و توسعه اقتصاد	۳) رشد اقتصادی مبین	
 ۱) تغییر تکنولوژی هیکس یک حدفاصل بین دو تکنولوژی، هارود و سولو است. ۲) تغییر تکنولوژی هارود یک حدفاصل بین دو تکنولوژی، هیکس و سولو است. ۳) تغییر تکنولوژی سولو یک حدفاصل بین دو تکنولوژی، هارود و هیکس است. ۱۰۹ هدف اصلی الگوی اقتصاد دوبخشی فی و رانیس کدام مورد است؟ ۱) نشان دهد که بخش کشاورژی کارآیی لازم را ندارد. ۲) نشان دهد که با انتقال نیروی کار مازاد از بخش کشاورزی به صنعت، رشد اقتصادی کاهش می یابد. ۳) نشان دهد که با انتقال نیروی کار در بخش کشاورزی به صنعت، اقتصاد می تواند کاملاً تجاری و توسعه یافته شود به عقیده اقتصاددانان عناصر و نیروهای اصلی تعیین کننده رشد اقتصادی کدام مورد است؟ ۱۱۰ به عقیده اقتصاددانان عناصر و نیروهای اصلی تعیین کننده رشد اقتصادی کدام مورد است؟ ۱) عوامل تولید و موقعیت آنها در اقتصاد ۳) عدم وجود بازارهای انحصاری در اقتصاد ۳) هیچ کدام 	های اصلی جامعه است.	دی مبین تغییرات کمی در شاخصه	تغییرات کیفی و توسعه اقتصا	۴) رشد اقتصادی مبین	
 ۲) تغییر تکنولوژی هارود یک حدفاصل بین دو تکنولوژی، هیکس و سولو است. ۳) تغییر تکنولوژی سولو یک حدفاصل بین دو تکنولوژی، هارود و هیکس است. ۱۰۹ هیچ کدام ۱۰۹ هدف اصلی الگوی اقتصاد دوبخشی فی و رانیس کدام مورد است؟ ۱) نشان دهد که بخش کشاورژی کارآیی لازم را ندارد. ۲) نشان دهد که با انتقال نیروی کار مازاد از بخش کشاورزی به صنعت، رشد اقتصادی کاهش می یابد. ۳) نشان دهد که با انتقال نیروی کار مازاد از بخش کشاورزی به صنعت، اقتصاد می تواند کاملاً تجاری و توسعه یافته شود ۴) نشان دهد که با انتقال نیروی کار مازاد از بخش کشاورزی به صنعت، اقتصاد می تواند کاملاً تجاری و توسعه یافته شود ۱۱۰ به عقیده اقتصاددانان عناصر و نیروهای اصلی تعیین کننده رشد اقتصادی کدام مورد است؟ ۱۱) عوامل تولید و موقعیت آنها در اقتصاد ۲) عدم وجود بازارهای انحصاری در اقتصاد ۳) عدم وجود بازارهای انحصاری در اقتصاد 			90	کدام مورد درست است	-1+A
 ۳) تغییر تکنولوژی سولو یک حدفاصل بین دو تکنولوژی، هارود و هیکس است. ۱۰۹ هیچکدام ۱۰۹ هدف اصلی الگوی اقتصاد دوبخشی فی و رانیس کدام مورد است؟ ۱) نشان دهد که بخش کشاورزی کارآیی لازم را ندارد. ۲) نشان دهد که با انتقال نیروی کار مازاد از بخش کشاورزی به صنعت، رشد اقتصادی کاهش می یابد. ۳) نشان دهد بهرهوری نهایی نیروی کار در بخش کشاورزی، صفر است. ۴) نشان دهد که با انتقال نیروی کار مازاد از بخش کشاورزی به صنعت، اقتصاد می تواند کاملاً تجاری و توسعه یافته شود ۱۱۰ به عقیده اقتصاددانان عناصر و نیروهای اصلی تعیین کننده رشد اقتصادی کدام مورد است؟ ۱۱ عوامل تولید و موقعیت آنها در اقتصاد ۲) عدم وجود بازارهای انحصاری در اقتصاد ۳) هیچ کدام 		غولوژی، هارود و سولو است.	کس یک حدفاصل بین دو تک	۱) تغییر تکنولوژی هی	
 ۴) هیچکدام ۱۰۹ هدف اصلی الگوی اقتصاد دوبخشی فی و رانیس کدام مورد است؟ ۱) نشان دهد که بخش کشاورزی کارآیی لازم را ندارد. ۲) نشان دهد که با انتقال نیروی کار مازاد از بخش کشاورزی به صنعت، رشد اقتصادی کاهش مییابد. ۳) نشان دهد بهرهوری نهایی نیروی کار در بخش کشاورزی، صفر است. ۴) نشان دهد که با انتقال نیروی کار مازاد از بخش کشاورزی به صنعت، اقتصاد میتواند کاملاً تجاری و توسعهیافته شود ۱۱- به عقیده اقتصاددانان عناصر و نیروهای اصلی تعیین کننده رشد اقتصادی کدام مورد است؟ ۱) عوامل تولید و موقعیت آنها در اقتصاد ۳) عدم وجود بازارهای انحصاری در اقتصاد ۳) عدم وجود بازارهای انحصاری در اقتصاد 		ولوژی، هیکس و سولو است.	ود یک حدفاصل بین دو تکنر	۲) تغییر تکنولوژی هار	
 ۱۰۹ هدف اصلی الگوی اقتصاد دوبخشی فی و رانیس کدام مورد است؟ ۱) نشان دهد که بخش کشاورزی کارآیی لازم را ندارد. ۲) نشان دهد که با انتقال نیروی کار مازاد از بخش کشاورزی به صنعت، رشد اقتصادی کاهش می یابد. ۳) نشان دهد بهرهوری نهایی نیروی کار در بخش کشاورزی، صفر است. ۴) نشان دهد که با انتقال نیروی کار مازاد از بخش کشاورزی به صنعت، اقتصاد می تواند کاملاً تجاری و توسعه یافته شود به عقیده اقتصاددانان عناصر و نیروهای اصلی تعیین کننده رشد اقتصادی کدام مورد است؟ ۱) عوامل تولید و موقعیت آنها در اقتصاد ۳) عدم وجود بازارهای انحصاری در اقتصاد ۳) هیچ کدام 		لوژی، هارود و هیکس است.	لو یک حدفاصل بین دو تکنو	۳) تغییر تکنولوژی سو	
 ۱) نشان دهد که بخش کشاورزی کارآیی لازم را ندارد. ۲) نشان دهد که با انتقال نیروی کار مازاد از بخش کشاورزی به صنعت، رشد اقتصادی کاهش مییابد. ۳) نشان دهد بهرهوری نهایی نیروی کار در بخش کشاورزی، صفر است. ۴) نشان دهد که با انتقال نیروی کار مازاد از بخش کشاورزی به صنعت، اقتصاد میتواند کاملاً تجاری و توسعهیافته شود ۱۱۰ به عقیده اقتصاددانان عناصر و نیروهای اصلی تعیین کننده رشد اقتصادی کدام مورد است؟ ۱) عوامل تولید و موقعیت آنها در اقتصاد ۲) عوامل تولید و موقعیت آنها در اقتصاد ۳) عدم وجود بازارهای انحصاری در اقتصاد ۳) هیچکدام 				۴) هیچکدام	
 ۲) نشان دهد که با انتقال نیروی کار مازاد از بخش کشاورزی به صنعت، رشد اقتصادی کاهش می یابد. ۳) نشان دهد بهرهوری نهایی نیروی کار در بخش کشاورزی، صفر است. ۴) نشان دهد که با انتقال نیروی کار مازاد از بخش کشاورزی به صنعت، اقتصاد می تواند کاملاً تجاری و توسعه یافته شود ۱۱- به عقیده اقتصاددانان عناصر و نیروهای اصلی تعیین کننده رشد اقتصادی کدام مورد است؟ ۱) عوامل تولید و موقعیت آنها در اقتصاد ۲) وجود بازارهای رقابتی در اقتصاد ۳) عدم وجود بازارهای انحصاری در اقتصاد 		دام مورد است؟	صاد دوبخشی فی و رانیس ک	هدف اصلى الگوى اقت	-1-9
 ۳) نشان دهد بهرهوری نهایی نیروی کار در بخش کشاورزی، صفر است. ۴) نشان دهد که با انتقال نیروی کار مازاد از بخش کشاورزی به صنعت، اقتصاد می تواند کاملاً تجاری و توسعه یافته شود ۱۱۰ به عقیده اقتصاددانان عناصر و نیروهای اصلی تعیین کننده رشد اقتصادی کدام مورد است؟ ۱) عوامل تولید و موقعیت آنها در اقتصاد ۳) عدم وجود بازارهای انحصاری در اقتصاد ۳) هیچ کدام 		ارد.	ی کشاورزی کارآیی لازم را ند	۱) نشان دهد که بخش	
 ۴) نشان دهد که با انتقال نیروی کار مازاد از بخش کشاورزی به صنعت، اقتصاد میتواند کاملاً تجاری و توسعه یافته شود ۱۱۰ به عقیده اقتصاددانان عناصر و نیروهای اصلی تعیین کننده رشد اقتصادی کدام مورد است؟ ۱) عوامل تولید و موقعیت آنها در اقتصاد ۳) عدم وجود بازارهای انحصاری در اقتصاد ۳) هیچ کدام 	، کاهش مییابد	کشاورزی به صنعت، رشد اقتصادی	قال نیروی کار مازاد از بخش	۲) نشان دهد که با انت	
 ۴) نشان دهد که با انتقال نیروی کار مازاد از بخش کشاورزی به صنعت، اقتصاد میتواند کاملاً تجاری و توسعه یافته شود ۱۱۰ به عقیده اقتصاددانان عناصر و نیروهای اصلی تعیین کننده رشد اقتصادی کدام مورد است؟ ۱) عوامل تولید و موقعیت آنها در اقتصاد ۳) عدم وجود بازارهای انحصاری در اقتصاد ۳) هیچ کدام 					
 ۱۱۰ به عقیده اقتصاددانان عناصر و نیروهای اصلی تعیین کننده رشد اقتصادی کدام مورد است؟ ۱) عوامل تولید و موقعیت آنها در اقتصاد ۲) عوامل تولید و موقعیت آنها در اقتصاد ۳) عدم وجود بازارهای انحصاری در اقتصاد ۴) هیچکدام 	تجاری و توسعهیافته شود				
۱) عوامل تولید و موقعیت آنها در اقتصاد ۲) وجود بازارهای رقابتی در اقتصاد ۳) عدم وجود بازارهای انحصاری در اقتصاد ۴) هیچکدام					-11-
۳) عدم وجود بازارهای انحصاری در اقتصاد ۴) هیچکدام		1878 ye 1974 gammi - 19 man 187	함께 : '' '' '' '' '' '' '' '' '' '' '' '' '		
		가게 하이 가게 가는 이 가게 맛이 있다.			
A STATE OF THE STA					

(Birantahsil.org



۱۱۱ - از نظر ریکاردو پیشرفت تکنولوژی در صنعت چه تأثیری بر اشتغال نیروی کار دارد؟

- ۱) بهطور معکوس بر اشتغال نیروی کار تأثیر دارد.
- ۲) موجب رشد نرخ اشتغال در نیروی کار فنی خواهد بود.
- ۳) نرخ پایین رشد اشتغال در کارگران عادی را بهدنبال خواهد داشت.
 - ۴) بهطور مستقیم بر اشتغال نیروی کار مؤثر است.

۱۱۲ کنترل رشد جمعیت در نظر جان استوارت میل به چهصورتی باید انجام گیرد؟

- ۱) بهدلیل رشد تصاعد هندسی جمعیت و رشد تصاعد حسابی مواد غذایی کنترل خودبه خود صورت می گیرد.
 - ۲) دولت و حاکمیت باید با وضع قوانین محدودکننده اقدام کند.
 - ٣) هر فرد بايد طبق وظيفه اخلاقي در مقابل جامعه اقدام به اين كنترل كند.
 - ۴) بهدلیل رشد تصاعدی جمعیت این کنترل امکان پذیر نیست.

11٣- ماهيت الكوى مهاجرت تودارو چيست؟

۲) اقتصادی ١) سياسي _ اجتماعي

۴) اقتصادی _ اجتماعی ۳) اجتماعی

۱۱۴- در مورد اثر مهاجرت در فرایند توسعه، بیکاری و کمکاری شهری، کدام مورد درست است؟

- ۱) مهاجرت در فرایند توسعه اثر کمی بر تشدید بیکاری و کمکاری شهری دارد.
- ۲) مهاجرت در فرایند توسعه تأثیری بر تشدید بیکاری و کمکاری شهری ندارد.
- ۳) اثر مهاجرت در فرایند توسعه منجر به تشدید بیکاری و کمکاری شهری نمی شود.
- ۴) اثر مهاجرت در فرایند توسعه منجر به تشدید بیکاری و کمکاری شهری میشود.

۱۱۵- در چه مواردی کشورهای ثروتمند به کشورهای جهان سوم وابسته هستند؟

- ۱) در طول تاریخ اقتصاد توسعه کشورهای ثروتمند چنین وابستگی رخ نداده است.
 - ۲) نیازهای مربوط به انرژی خام و مواد خام و وجود بازارهای مصرف محصولات
 - ۳) وجود نیروی کار ارزان برای تولیدات انبوه با دستمزد کشش پذیر
 - ۴) استفاده از منابع طبیعی فراوان که در کشورهای در حال توسعه وجود دارد.

۱۱۶- با توجه به اینکه در بسیاری از کشورها، نرخ رشد بخش غیرکشاورزی همواره بالاتر از نرخ رشد بخش کشاورزی بوده است، چرا به بخش کشاورزی توجه میشود؟

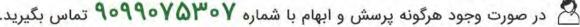
- ۱) توجه به بخش کشاورزی به هیچ عنوان توجیه اقتصادی ندارد و صرفاً برای جلب رضایت سیاسی عموم مردم است.
- ۲) بخش کشاورزی تأمین کننده نیروی کار ارزان برای بخش صنعت است که با نیروی کار ارزان قیمت فعالیت دارد.
- ۳) بخش کشاورزی نوعی سبک زندگی برای برخی مردم است و عدم توجه به آن ناآرامیهای اجتماعی را بهدنبال دارد.
- ۴) علاوه بر اینکه بخش کشاورزی منبع تأمین غذا و مواد خام است، باید درآمد کافی داشته باشد تا متقاضی محصولات صنعتى باشد.

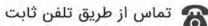
۱۱۷- کدام مورد در الگوی دور باطل فقر میردال نادرست است؟

- ۱) سطح پایین درآمد در نتیجه استثمار و بیگاری کارفرمایان است.
 - ۲) پس انداز کم سرمایه گذاری ضعیف را به دنبال دارد.
 - ۲) پس انداز کم در نتیجه سطح پایین درآمد است.
- ۴) سرمایه گذاری ضعیف سطح پایین بهرهوری نیروی کار را بهدنبال خواهد داشت.











۱۱۸- کدام مورد، از ویژگیهای اصلی تجارت محصولات کشاورزی نیست؟

- ۱) تمرکز کالایی در تجارت
- ۲) نوسانات در قیمت کالاهای اولیه
- ۳) تمرکز بازاری یا جغرافیایی در تجارت
- ۴) نوسانات در قیمت محصولات کشاورزی و ثبات در قیمت کالاهای اولیه
- 1۱۹ در یک الگوی ساده واکنش عرضه، درصورتی که کشش عملکرد نسبت به قیمت نصف کشش تولید نسبت به قیمت باشد آنگاه بین کشش سطح زیر کشت نسبت به قیمت و کشش عملکرد نسبت به قیمت چه رابطهای وجود دارد؟
 - ۱) این دو کشش هیچ رابطهای با هم ندارد.
 - ٢) كشش سطح زيركشش نسبت به قيمت نصف كشش عملكرد نسبت به قيمت است.
 - ۳) این دو کشش با هم برابر است.
 - ۴) کشش عملکرد نسبت به قیمت نصف کشش سطح زیرکشت نسبت به قیمت است.
 - -۱۲۰ پرداخت انتقالی مستقیم در کدام مورد مفید است؟

۲) بیکاران ۱) زیان دیدگان از شرایط اضطراری در کوتاهمدت

۴) اقشار آسیبپذیر ۳) کودکان

۱۲۱ از نظر فارل، انواع کار آیی کدام موارد هستند؟

۱) فنی، تخصصی و اقتصادی

۳) فنی، مقیاس و اقتصادی

۲) مقیاس، تخصصی و اقتصادی

۴) فنی، تخصصی، مقیاس و اقتصادی

- ۱۲۲- عامل مهم در اینکه تا چه حد می توان انتقال نیروی کار از کشاورزی به صنعت را انجام داد، کدام مورد است؟
 - ۱) صنعت تا چه حد قابلیت جذب مهاجران روستایی را دارد.
 - ۲) کیفیت مهاجران روستایی به چه صورت است.
 - ۳) مازاد نیروی کار کشاورزی چقدر است.
 - ۲) همه موارد
 - ۱۲۳- کدام عبارت درخصوص منحنی کوزنتس درست است؟

۲) رابطه آلودگی و فرسایش خاک را نشان می دهد. ۱) رابطه بین GDP و پایداری را نشان می دهد.

۴) رابطه آلودگی و مصرف را نشان می دهد. ۳) رابطه بین رشد اقتصادی و نابرابری را نشان میدهد.

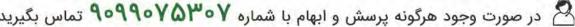
- ۱۲۴- براساس نظریه کوزنتس کدام مورد درست است؟
- ۱) در مراحل اولیه رشد اقتصادی ، توزیع درآمد بدتر می شود، ولی در مراحل بعدی بهبود می پابد.
- ۲) در مراحل اولیه رشد اقتصادی ، توزیع درآمد بهبود می یابد، ولی در مراحل بعدی بدتر می یابد.
 - ۳) در کلیه مراحل رشد اقتصادی، توزیع درآمد بدتر می شود.
 - ۴) در کلیه مراحل رشد اقتصادی، توزیع درآمد بهبود می ابد.
- ۱۲۵− در یک کشور توسعه یافته، سهم بخش غیرکشاورزی در تولید ناخالص داخلی برابر ۰/۸ و نرخ رشد بخش کشاورزی و غیرکشاورزی به ترتیب برابر ۴ و ۱۱ درصد است. در این کشور بخش غیرکشاورزی چند درصد سهم در رشد اقتصادی دارد؟

1) 1 1,81 ()

97 (4 11 11

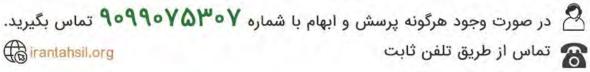


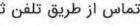




			and the second
ابعنسبت به	تئوری لم شفرد، بایستی از ت		۱۲۶- برای بهدست آوردن تابع تق
			قيمت آن مشتق گرفته شر
۴) محصول ـ سود	۳) محصول ـ هزينه	۲) نهاده ـ سود	۱) نهاده ـ هزینه
بزان استفاده میشود؟	تولید یک محصول به چه م <u>ی</u>	دودیت سرمایه، از دو نهاده در ا	۱۲۷- درصورت عدم وجود محا
		حداکثر مقدار خود برسد.	۱) ارزش تولید نهایی به -
		هها برابر قيمت محصول باشند.	۲) ارزش تولید نهایی نهاده
		ِ نهاده برابر قیمت آن باشد.	۳) ارزش تولید نهایی هر
		و دو نهاده با هم برابر باشند.	۴) ارزش تولید نهایی هر
زی است؟	جزیه و تحلیل واحد کشاورز	عالص جزو كداميك از مراحل تع	۱۲۸- محاسبه نسبت سرمایه خ
۴) سودآوری	۳) مالی	۲) فعالیتها	۱) اندازه مزرعه
			۱۲۹- مهم ترین عامل اقتصادی
	۲) امكانات حملوثقل		۱) اصل مزیت نسبی
	۴) وجود بازار مصرف	فيايي	۳) شرایط طبیعی و جغرا
ند، دراین صورت می توان			۱۳۰- چنانچه تولید نهایی کنس
		استفاده میشود.	گفت از نهاده موردنظر
	۲) در ناحیه اول		۱) به صورت اقتصادی
	۴) به صورت غیراقتصادی		۳) در ناحیه سوم
	The second secon		۱۳۱- هزينه يک واحد توليدي
از یک		The second secon	
	MC برابر با AVC (۴	از یک M	۳) AVC بزرگتر از IC
ره، ۸٫۸ و ۵٫۵ – باشد،			۱۳۲- اگر کشش جزئی عوامل
		ن بازده نسبت به مقیا <i>س چگونه</i>	
۴) ثابت		۲) صعودی	
			۱۳۳ - برای تعیین مقدار تولید ح
		باید برابر صفر باشد.	
		یی با قیمت نهاده	
그는 그는 사람이 얼마나면 가게 하네요?	ye. 16대 '라스 네트리스' 라스 (GHO) 라드네트 네		۱۳۴- اگر تابع تولید متوسط نی
		و نیروی کار رایگان باشد، مدیر	
		18 (٢	
The second secon			۱۳۵- اگر هزینه خرید یک ماشی
		که استهلاک به روش موازنه کاهش	
	,,,,,,,,,,,,,,,,,,,,,,,,,,,,,,,,,,,,,,,		پایان سال سوم چقدر اس <i>ن</i>
	۲) ۵۱۲ میلیون ریال		۱) ۴۰۰ میلیون ریال
	۴) ۸۵۰ میلیون ریال		۳) ۶۴۰ میلیون ریال
	0.707		U., U.,









المعتدة مسورري رقد ١١١١		144 /4	11.000				
۱۳۶- اگر نسبت سرمایه خالا	عالص و نسبت جاری برای یا	ک مؤسسه هر دو معادل ۱٫۵ باش	.د، درحالیکه مقدار بدهی				
		هیها را تشکیل میدهد، مقدار د					
خواهد بود؟							
roo (1		800 (4	900 (Y				
Y00 (T		900 (4	900 (4				
۱۳۷ - در کدامیک از نظریهها	های مدیریت، مدیریت منج	ر به انتقال تابع تولید میشود؟	قال تابع توليد مي شود؟				
۱) مدیریت بهعنوان فرا	فرایند تصمیم گیری	۲) مدیریت بهعنوان شغا					
۳) مدیریت بهعنوان خو	خطمشي	۴) مدیریت بهعنوان یک	منبع				
۱۳۸- فرض کنید در یک مزرء	رعه، بهازای عملکرد ۴ تن گ	دم، قیمت سربهسری هر کیلوگرم	گندم معادل ۱۰٫۰۰۰ تومان				
		بدا کند، عملکرد باید چقدر باشد ت					
را پوشش داد؟							
۱) ۵۰۰ کیلوگرم		۲) ۴۸۰۰ کیلوگرم					
۳) ۵۰۰۰ کیلوگرم		۴) ۵۲۰۰ کیلوگرم					
۱۳۹- قیمت تضمینی چگونه	نه محاسبه میشود؟						
۱) هزینههای تولید به	هعلاوه درآمد حاصل از تولید	، ۲) قیمت بازار بهعلاوه س	بود				
۳) هزینه کل منهای در	درآمد کل	۴) قیمت تمامشده بهعلا	وه سود متعارف				
-۱۴۰ به نظر شما کدامیک از	از محصولات دارای ریسک	قیمت بیشتری در ایران است؟					
۱) گوچەفرنگى	۲) گندم	۳) دانههای روغنی	۴) پنبه				
۱۴۱- نوسانات در شرایط آب	بوهوایی موجب کدام ریس	ک در کشاورزی میشود؟					
۱) تولید	۲) قیمت	۳) بازار	۴) مالی				
۱۴۲– نوسانات در سلیقه مصر	صرفكنندگان موجب كدام	ریسک میشود؟					
۱) مالی	۲) بازار	۳) قیمت	۴) درآمد				
۱۴۳- بودجەبندى جزئى كداه	دام مورد را بررسی مینماید	4					
۱) نوسانات درآمدها		۲) افزایش در سرمایهگذ	ارى				
۳) تغییرات درآمدها و هزینه		۴) تغییرات سود	۴) تغییرات سود				
۱۴۴- با استفاده از اطلاعات	ت ترازنامه نسبت جاری چگو	نه محاسبه میشود؟					
دارایی ثابت دارایی جاری	دارایی ثابت دارایی جاری ۲ دارایی جاری ۲ دارایی جاری دارایی جاری دارایی جاری						
۱۷ دارایی جاری		دارایی ثابت					
			داراییهای جاری				
بدهیهای جاری داراییهای جاری	ى	۴) داراییهای جاری بدهیهای جاری					

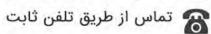


🙎 در صورت وجود هرگونه پرسش و ابهام با شماره 🕶 ۹۰۹۹۰۲۵۳۰۳ تماس بگیرید.

۲) کاهش عملکرد

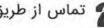
۴) افرًایش قیمت نهادهها

irantahsil.org



۳) کاهش قیمت محصول

۱) افزایش قیمت محصول و کاهش عملکرد









(irantahsil.org

